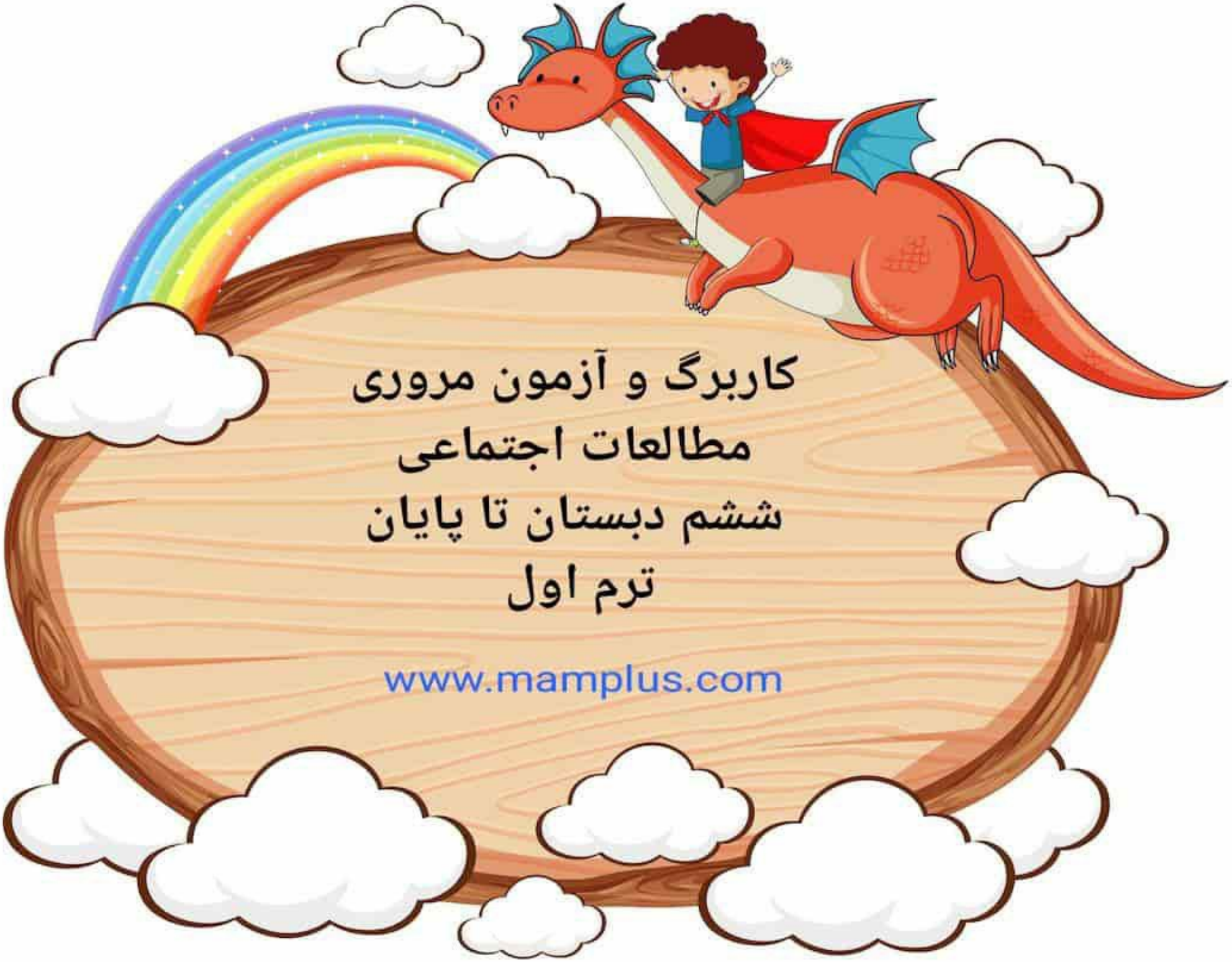

کاربرگ و آزمون مروری
مطالعات اجتماعی
ششم دبستان تا پایان
ترم اول

www.mamplus.com

به نام خالق زیبایی ها

1

نام زیبای پسرم: کلاس ششم شهید بابایی مدرسه ی شاهد حضرت علی اصغر(ع) آزمون مطالعات فصل اول

ردیف	سوالات
۱	درستی یا نادرستی عبارات زیر را با علامت ✕مشخص کنید. درست نادرست الف) پیدا کردن دوست مشکل است اما نگهداری آن آسان است. ☐ ☐ ب) همه ی تصمیماتی که می گیریم آثار و نتایج خوبی دارند. ☐ ☐ ج) اخلاق و رفتار دوستان بر یکدیگر اثر می گذارد. ☐ ☐ د) همه ی افراد برای دوستی و رفاقت شایستگی دارند. ☐ ☐
۲	جای خالی را با کلمات مناسب پر کنید. الف) خداوند در سرشت ما انسان ها میل به ------- و ------- و ------- با دیگران قرار داده است. ب)یکی از موضوعات مهم در روابط دوستی ---------- است. ج)انسان موجودی ------- است و نمی تواند تنهایی زندگی کند. د) دوست خوب مایه ی ---------- است.
۳	گزینه ی صحیح را انتخاب کنید www.mamplus.com الف) صحبت کردن با یک دوست عاقل و صبور ، چه نتیجه ای برای مادارد؟ ۱) لذت بردن از هم نشینی با آن ها ☐ ۲) احساس سبکی و آرامش ☐ ۳)حل شدن مشکلات ما ☐ ۴) یاد گرفتن چیزهای جدید و افزایش آگاهی ها ☐ ب) بیت زیر به کدام توصیه ی حفظ دوستی اشاره می کند؟ « دوست آن باشد که گیرد دست دوست در پریشان حالی و درماندگی » ۱) کمک و همدردی ☐ ۲) قبول اشتباهات ☐ ۳)قبول عذرخواهی ☐ ۴) احترام در برخورد ☐ ج) از نظر حضرت محمد (ص) بدترین افراد چه کسانی هستند؟ ۱) سخن چین ☐ ۲)دروغگو ۳)بخیل ☐ ۴) هر سه مورد ☐ د) از روی چه موضوعی به خوب بودن یک تصمیم پی می بریم. ۱) پیش بینی ☐ ۲) نتیجه ☐ ۳) هدف ☐ ۴) مرحله ☐ ه) در کدام گزینه ی زیر هیچ گونه تصمیم گیری وجود ندارد. ۱) علی می خواهد اتاق خود را تمیز کند. ☐ ۲) حسین باید با پدر و مادرش به مهمانی برود. ☐ ۳) محمد می خواهد تکالیفش را مرتب انجام دهد. ☐ ۴) مهدی کفش مورد علاقه اش را انتخاب کرد. ☐
۴	به سوالات زیر پاسخ کوتاه دهید. الف) تصمیم گیری را تعریف کنید. ب) مشورت را تعریف کنید؟ ج) وابستگی زیاد از حد با دوست باعث برهم زدن چه چیزی می شود؟

۵	به سوالات زیر پاسخ کامل دهید. الف) مراحل تصمیم گیری را نام ببرید؟ ب) ۲ مورد از فواید مهم دوستی را بیان کنید. ج) موقع تصمیم گیری باید چه نکاتی را رعایت کنیم؟ د) برای حفظ دوستی باید به چه توصیه هایی توجه کنیم ؟(ذکر ۲ مورد کافی است.) ه) دوست شما از شما می خواهد برای اینکه آزمون مطالعات را خیلی خوب بدهید در آزمون تقلب کنید. شما به او چه می گویید .(توضیح دهید)

www.mamplus.com

سطوح عملکرد / ملاک ها	تسلط کامل	تسلط خوب	تسلط متوسط	کم	خیلی کم
آشنایی با آداب دوستی و چگونگی حفظ دوست					
آشنایی با مزایای دوستی و ویژگی های دوست خوب					
آشنایی با تصمیم گیری و مشورت					
شناخت مراحل تصمیم گیری و رعایت نکات آن					

بازخورد توصیفی آموزگار:

از این آزمون و نوشته های خودم چه چیزهای جدیدی یاد گرفتم؟

موفق باشید عزیزانم.

به نام خدا

نام و نام خانوادگی:.....

به سوالات تستی با دقت جواب دهید. www.mamplus.com

۱. سخن زیر فرموده‌ی چه کسی است؟

« با نیکان همدلی و رفاقت کن تا از آنان باشی »

الف. امام علی (ع) ب. حضرت محمد (ص) ج. امام صادق (ع) د. امام حسن(ع)

۲. کدام یک از گزینه‌های زیر از ویژگی‌های دوست خوب است؟

الف. عاقل بودن، بخیل بودن، با ایمان بودن ب. نیکوکاربودن، راستگو بودن، سخن چین بودن

ج. نیکوکار بودن ، صبور بودن، بخیل بودن د. نیکوکار بودن، صبور بودن، راستگو بودن

۳. کدام گزینه بیانگر مفهوم بیت زیر است؟

« تو اول بگو با کیان زیستی من آن که بگویم که تو کیستی»

الف. تاثیر دوست بر هویت ب. تاثیر دوست بر حل مشکلات

ج. تاثیردوست بر شخصیت و اخلاق د. تاثیر دوست بر افزایش آرامش

۴. کدام یک از موارد زیر از روش‌های نه گفتن نیست؟

الف. محترمانه باشد و از نه گفتن خجالت نکشیم.

ب. باید قاطعانه نه بگوییم.

ج. تنها در صورتی که دوستان خیلی ناراحت بشوند می توانیم نه بگوییم.

د. در صورت لزوم، دلیل نه گفتن را توضیح دهیم.

۵. بعد از انتخاب دوست، کدام موضوع در آداب دوستی اهمیت دارد؟

الف مهارت نه گفتن ب. کمک به دوست

ج. وابستگی به دوست　　د. حفظ دوستی

۶. افزایش بیش از حد تماشای تلویزیون کدام مورد را در پی ندارد؟ www.mamplus.com

الف. افزایش تمرکز　　ب. ضعف در بینایی　　ج. سستی در مطالعه　　د. تنبلی

۷. کدام گزینه نتیجه‌ی منفی به دنبال ندارد؟

الف گردش با دوستان بدون اطلاع والدین　　ب. رژیم غذایی سخت برای لاغری

ج. بی‌نظمی در چیدمان وسایل اتاق　　د. مطالعه‌ی دقیق و کافی دروس

۸. مشورت با کدام گروه در مورد تصمیم‌گیری‌های مهم زندگی توصیه می‌شود؟

الف. همسالان، دوستان، افراد موفق　　ب. هم‌کلاسی‌ها، پدرومادر، مشاور مدرسه

ج. دوستان، مشاور مدرسه، پدرومادر　　د. پدرومادر، مشاور مدرسه و معلم

۹.چرا انسان‌ها به دوست و رابطه‌ی دوستی نیازمند؟

۱۰. مزایا و اهمیت دوستی را نام ببرید؟ (۴ مورد)

۱۱. ضرب‌المثل « پیدا کردن دوست آسان است اما نگهداری از آن مشکل » به چه مفهمومی می‌پردازد؟

۱۲. تصمیم گیری در واژه به چه معناست؟

۱۳. چه زمانی تصمیم‌گیری برای ما دشوار خواهدبود؟

موفق و سربلند باشید

نام ونام خانوادگی: آموزشگاه: زمان آزمون: 3

صحیح‌ترین پاسخ را با علامت ☑ مشخّص کنید.

۱- دوست خوب، مایه‌ی چیست ؟

الف) دردسر ☐ ب) صبر ☐ ج) وفاداری ☐ د) آرامش ☐

۲- دوست خوب، چه چیز را در انسان افزایش می‌دهد؟

الف) عقل و دین ☐ ب) پول و ثروت ☐ ج) مال و دارایی ☐ د) اعتماد به نفس ☐

۳- کدام یک از احساسات زیر، برای انسان ناخوشایند است؟

الف) مهربانی ☐ ب) تنهایی ☐ ج) سعادت ☐ د) دوستی ☐

۴- این سخن از کیست؟«با نیکان همدلی و رفاقت کن تا از آنان باشی و از بدان جدا شود تا از آنان نباشی.»

الف) امام حسین (ع) ☐ ب) حضرت محمد (ص) ☐ ج) حضرت علی(ع) ☐ د) امام کاظم (ع) ☐

۵- کداک یک از ویژگی‌های زیر، در انتخاب دوست، مهم و تأثیرگذار است؟

الف) پول ☐ ب) تحصیلات ☐ ج) هوش و استعداد ☐ د) اخلاق و رفتار ☐

۶- بیت«دوست آن باشد که گیرد دست دوست در پریشان حالی و درماندگی»، به چه موردی اشاره می‌کند ؟

الف) آداب دوستی ☐ ب) فقر و نداری ☐ ج) تصمیم گیری ☐ د) مشورت ☐

۷- چند روزی است که آرامش زهرا در اثر مسافرت دوستش از دست رفته است. دوستی او چگونه است؟

الف) صمیمانه ☐ ب) وفادارانه ☐ ج) زیاده روی در دوستی ☐ د) خیرخواهانه ☐

۸- دوستی‌های افراطی، چه چیزی را بر هم می‌زند؟

الف) آرامش روحی افراد ☐ ب) تمرکز ☐ ج) نظم خانواده ☐ د) وقت استراحت ☐

۹- اگر دوستمان مرتکب رفتار اشتباهی شد و پس از آن عذرخواهی کرد؛ باید چگونه با او برخورد کنیم؟

الف) با او قهر کنیم ☐ ب) او را ببخشیم ☐ ج) او را سرزنش کنیم ☐ د) به او گوش نکنیم ☐

۱۰- کدامیک یک از موارد زیر باعث بر هم خوردن دوستی‌ها می‌شود؟

الف) عیادت ☐ ب) رفع اشکالات درسی ☐ ج) همدری کردن ☐ د) فاش کردن راز ☐

جدول زیر را کامل کنید.

www.mamplus.com

دروغگو- عاقل- با ایمان – بخیل- سخن چین- نیکو کار				
صفات افراد خوب				
صفات افراد بد				

جمله های درست را با علامت ☑ و جمله‌های نادرست را با علامت ☒ مشخّص کنید.

۱- باید با یک دیگر با احترام برخورد کنیم و بیش از حد، شوخی نکنیم. ☐

۲- راست گویی، به رابطه‌ی دوستی صدمه می‌زند. ☐

۳- به خواسته‌های نابجای دوستانمان می‌توانیم «نه» بگوییم. ☐

۴- در غیاب دوستان، نیازی به دفاع از آنان نیست. ☐

نام ونام خانوادگی: آموزشگاه: زمان آزمون:

جمله‌ها و عبارت‌های مربوط به هم را به یک دیگر وصل کنید. www.mamplus.com

به دوست وفادار باشیم و درغیاب دوستمان هم	عیب جویی نکنیم.
کاری نکنیم که دوست ما به خاطر خواسته‌های ما	همدردی داشته باشیم.
اگر خطایی در دوستمان دیدیم؛	من آن گه بگویم که توکیستی
تو اوّل بگو با کیان زیستی	تا تو را عقل و دین بیفزاید
همنشین تو باید از تو به	از او دفاع کنیم.
در مسائل ومشکلات با هم احساس	به دردسر بیفتد.

بسمه تعالی

دبستان دخترانه هوشمند غیر دولتی گل بهار

نام ونام خانوادگی :

موضوع : مطالعات اجتماعی (۱و۲) پایه ی :ششم شماره آزمون: ۱

پاسخ صحیح را با علامت × مشخص کنید.

۱- تاثیر متقابل رفتار و اخلاق دوستان با یکدیگر به کدام یک از موضوعات زیر بستگی دارد؟

الف) نیاز به دوستی ○ ب) انتخاب دوست ○ ج) حد و مرز دوستی ○ د) حفظ ونگهداری دوستی○

۲-کدام یک از گزینه های زیر از ویژگیهای دوست خوب است ؟

الف) نیکوکار بودن،صبور بودن،راستگو بودن ○
ب)عاقل بودن،بخیل بودن،با ایمان بودن ○
ج) نیکوکار بودن،صبور بودن ،بخیل بودن ○
د) نیکوکار بودن،صبوربودن،سخن چین بودن ○

۳- کدام گزینه بیانگر مفهوم بیت زیراست؟

تو اول بگو با کیان زیستی من آن چه بگویم که تو کیستی

الف) تاثیر دوست بر هویت ○
ب) تاثیر دوست برحل مشکلات ○
ج) تاثیر دوست بر افزایش آرامش ○
د) تاثیر دوست بر شخصیت واخلاق ○

٤-"اینکه ما با دوستانمان چه رفتارهایی داشته باشیم تا دوستی ما ادامه پیدا کند".مربوط به کدام گزینه است؟

الف) احترام به دوستان ○ ب) حد و مرز دوستی ○ ج) وفاداری دوستان ○ د) حفظ ونگهداری دوستی○

۵-انسان موجودی .....است ونمی تواند تنهایی زندگی کند. www.mamplus.com

٦-یکی ازموضوعات مهم در روابط دوستی .....است.

۷-خداوند در سرشت ما انسان ها میل به ..... و..... و .....
را قرار داده است.

۸-وابستگی بیش از حد به دوست ..... پس باید از دوستی های .....پرهیز کنیم.

۹-در مقابل خواسته های نا به جا باید مهارت .....را بیاموزیم.

۱۰-اگر انسان بر خلاف عقیده ی خودش همه ی خواسته های دیگران را قبول کندممکن است.....

۱۱-ازمزایای داشتن دوستان خوب سه مورد را توضیح دهید.

۱۲- حضرت علی (ع) در نامه ی خود به فرزندش امام حسن درمورد ملاک دوستی چه می فرمایند؟
۱۳- پیامبر عزیز ما چه کسانی را بدترین افراد معرفی کرده اند؟
۱٤- رعایت چه نکاتی باعث حفظ دوستی می شود؟٤مورد www.mamplus.com
۱۵- معنی بیت زیر چیست؟ همنشین تو از تو به باید تا تو را دین وعقل بیفزاید

جدول توصیف عملکردی

سطح و عملکرد / ملاک و شواهد	تسلط کامل	تسلط خوب	متوسط	کم	خیلی کم
۱- ویژگیهای دوستان خوب					
۲-انتخاب دوست					
۳-فرمایش حضرت علی (ع)					
۴- فرمایشات پیامبر اکرم (ص)					
۵-رعایت نکات دوستی					
۶-معنی ومفهوم شعرها					

جدول خودسنجی

۱-از نوشته های خود راضی هستم.چرا؟
۲-به نظر معلم و خودم در این درس چه چیزهایی را بیشتر یادگرفتم؟
۳-به نظر معلم و خودم برای یادگیری چه چیزهایی باید بیشتر تلاش کنم؟
٤- برای اینکه بیشتر یاد بگیرم چه کار هایی باید انجام دهم؟
۵- از این آزمون و نوشته های خودم چه چیز جدیدی یاد گرفتم؟

موفق باشید

علیپور

بازخورد

فرزند عزیز، جملات درست و نادرست را مشخص کن

گزینه	درست	نادرست
الف- دوستی ها حد و مرز مشخصی دارند.		
ب- برای موفقیت در کارها، باید اجرای تصمیمات را به آینده موکول کنیم.		
ج- در کارها با همه کس می توان مشورت کرد.		
د- احساس نیاز به دوست را خداوند در وجود ما قرار داده است.		
ه- پیدا کردن دوست مشکل است اما نگه داری آن آسان.		

فرزند گلم، به پرسش های زیر پاسخ کوتاه بده.

۱- صحبت کردن با دوست عاقل و صبور چه فایده ای برای ما دارد؟ www.mamplus.com

۲- بعد از انتخاب دوست، چه موضوعی در آداب دوستی مهم است؟

۳- اولین مرحله در تصمیم گیری چیست؟

۴- استفاده از فکر و تجربه ی دیگران را چه می گویند؟

۵- شرط یک تصمیم گیری خوب چیست؟

پاسخ کامل بنویس

۶- چرا باید از دوستی های افراطی پرهیز کرد؟

۷- حفظ دوستی یعنی چه؟

نام و نام خانوادگی:

امتحان تشریحی مطالعات اجتماعی ششم
آموزشگاه:

آموزگار:

۸- تصمیم گیری به چه معناست؟ www.mamplus.com

۹- امام علی (ع) به فرزندشان امام حسن(ع) در مورد هم نشینی با نیکان چه فرموده اند؟

۱۰- پیشوایان بزرگ دینی به ما توصیه می کنند که با چه کسانی دوستی کنیم و از دوستی با چه کسانی خودداری کنیم؟

۱۱- تصمیمات مهم در زندگی ما چه تاثیری دارند؟

۱۲- منظور از شعر «دوست آن باشد که گیرد دستِ دوست/ در پریشان حالی و درماندگی» چیست؟

جاهای خالی را با کلمات و عبارات مناسب کامل کن

الف- انسان موجودی .....است و نمی تواند تنها زندگی کند.

ب- دوست خوب مایه ی .....است.

ج- وابستگی زیاد از حد به دوست، .....افراد را بر هم می زند.

د- آخرین مرحله در تصمیم گیری، ..... است.

ه- تنهای برای انسان احساس .....است.

گزینه ی صحیح را انتخاب کن

۱- کدام یک از موارد زیر را خداوند در سرشت انسان قرار داده است؟ www.mamplus.com

الف- خوش برخوردی ب- محبت کردن

ج- با ادب بودن د- منظم بودن

۲- اولین مرحله از تصمیم گیری..... است.

الف- خوب فکر کردن ب- انتخاب راه حل

ج- پیش بینی نتایج د- جمع آوری اطلاعات

۳- پیشوایان بزرگ دینی توصیه می کنند تا از دوستی با چه کسانی خودداری کنیم؟

الف- افراد عاقل ب- افراد دروغگو

ج- افراد بخیل د- گزینه ی ب و ج

فرزند گلم، به پرسش های زیر پاسخ کوتاه بده

۴- صحبت کردن با چه کسانی باعث احساس سبکی و آرامش می شود؟

۵- چگونه بفهمیم تصمیمی که گرفته ایم خوب است یا نه؟

۶-از دیدگاه حضرت علی (ع) کدام دوست باعث پیشرفت دوستان خود می شود؟

پاسخ کامل بنویس

۷- بدترین افراد از نظر پیامبر اسلام چه کسانی هستند؟ www.mamplus.com

۸- چرا گاهی در روابط دوستانه «نه» گفتن سخت است؟

۹- چه نکاتی را برای حفظ دوستی باید رعایت کنیم؟ (سه مورد بنویسید)

۱۰- چرا گاهی اوقات تصمیمات ناگهانی و با عجله، زیان هایی به بار می آورد؟

۱۱- چرا انتخاب دوست، یک موضوع مهم است؟

۱۲- حضرت علی (ع) در نامه به فرزندشان امام حسن (ع) در رابطه با ملاک های انتخاب دوست چه فرمودند؟

۱۳- در تصمیم گیری های مهم با چه کسانی می توان مشورت کرد؟

۱۴- چرا برای دوستی ها حد و مرزی مشخص شده است؟

نام:

نام خانوادگی:

۱-

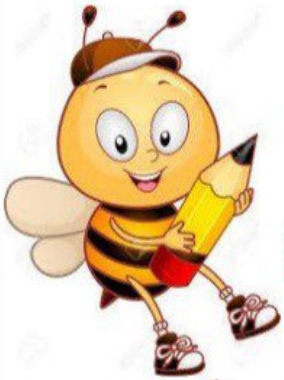

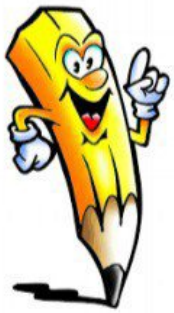

پاسخ صحیح را انتخاب کنید.

الف)از شکافتن هسته ی ا تم بعضی عناصر مثل اورانیوم کدام انرژی پدید می آید؟

۱)انرژی تجدید پذیر ۲)انرژی هسته ای ۳)انرژی سوخت فسیلی ۴)انرژ ی های نو

ب)از کدام انرژی در بیشتر جاهای کشورمان می توان استفاده کرد؟

۱)بادی ۲)هسته ای ۳)خورشیدی ۴)آب

ج)کدام یک از انرژی ها قابل تجدید است؟

۱)گازوئیل ۲)آب ۳)بنزین ۴)انرژی هسته ای

د) بزرگ ترین تجارت جهانی امروز کدام است؟

۱) نفت و گاز ۲) زغال سنگ ۳)سنگ معدن ۴)بنزین

و)کدام گزینه به ترتیب از گروه «محصولات جالیزی،حبوبات و غلات » است؟

۱)خرما-نخود-برنج ۲)خرما-لوبیا-جو ۳)خیار-لوبیا-برنج ۴)خیار-لوبیا-عدس

س)در کشت گلخانه ای کدام عامل از طریق دستگاه قابل کنترل نیست؟

۱)دمای آب ۲)گرما ۳)نور ۴)رطوبت

ر)کدام گزینه خاک فاقد استعداد کشاورزی است؟

۱)خاک های آبرفتی،دشت های ناهموار ۲)جلگه ها و خاک های نمکی

۳)خاک های آبرفتی و خاک های آهکی ۴)خاک های آهکی و نمکی

۲-جمله های زیر را با کلمات مناسب تکمیل کنید.

www.mamplus.com

الف) به دلیل تنوع در ---------- در کشور ما محصولات مختلفی کشت می شود.

ب)حبوبات و محصولات جالیزی مهم ترین منبع غذایی بعد از ---------- هستند.

ج)بیشترین منابع گاز ایران در قسمت --------- و ---------- کشور به دست می آید.

د) انرژی باد را ---------- به حرکت در می آورد و انرژی الکتریکی تولید می شود.

و) در زمان مصرف برق،به ساعت ۷ تا ۱۱ شب ساعت ---------- یا---------- می گویند.

س)امروزه همه ی کشورها تلاش می کنند تا -------- را جایگزین سوخت های فسیلی کنند.

ت)انرژی برق به صورت ---------- و ---------- تولید می شود.

۳-درستی یا نادرستی عبارت های زیر را مشخص کنید.

الف)درخت پرتقال بعد از کاشت دانه وبا گذشت حداکثریک سال محصول می دهد. صحیح ○ غلط ○

ب)انرژی خورشیدی ،باد و آب از انرژی های نو یاقابل تجدید هستند. صحیح ○ غلط ○

ج)براثر سوزاندن سوخت های فسیلی،انرژی الکتریکی به وجودمی آید. صحیح ○ غلط ○

د)انرژی نو برخلاف سوخت های فسیلی محیط زیست را آلوده نمی کند. صحیح ○ غلط ○

و)یک کیلوگرم اورانیوم معادل سوختن ۱۲۰۰۰ بشکه ی نفت ،انرژی تولید می کند. صحیح ○ غلط ○

ه)اصلاح خاک از مراحل داشت است. صحیح ○ غلط ○

۴-

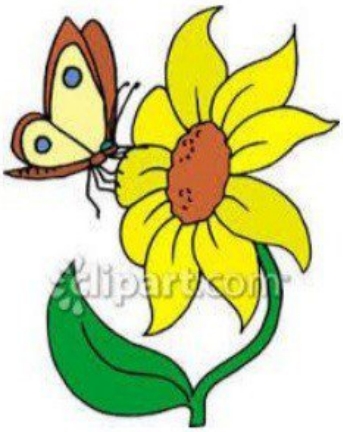

به سوالات زیر پاسخ کامل دهید. www.mamplus.com

۱)عوامل انسانی موثر برکشاورزی را نام ببرید.

۲)مزایای کشت گلخانه ای را شرح دهید.(۲مورد)

۳)دو مورد از نکات مصرف صحیح محصولات کشاورزی را بنویسید.

۴)بیشترین منابع نفتی غرب ایران در کدام استان واقع شده است؟

۵)سوخت فسیلی را تعریف کنید.

۶)چرا در کشور ما تولید برق آبی کم تر از برق حرارتی است؟

۷)انرژی هسته ای چگونه پدید می آید؟

۸)چرا امروزه تلاش می شود تا انرژ ی های نو را جایگزین سوخت های فسیلی کنند؟

۹-مفاهیم زیر را تعریف کنید.

انرژی قابل تجدید: ----------

زراعت:----------

خدا قوت عزیزم.

به نام خدای مهربان

اداره آموزش و پرورش منطقه یک تهران

8

دبستان پسرانه غیردولتی رشد ۱

آزمون میان نوبت اول

مطالعات اجتماعی

کلاس: ششم / .....

تاریخ آزمون:

نام و نام خانوادگی: .

آموزگار : جناب آقای شیخ زاده

مدّت پاسخگویی ۴۵ دقیقه

	شرح سوال	بارم
۱	چرا انتخاب دوست ، یک موضوع مهم است؟	۲
۲	تصمیماتی که ما در زندگی می گیریم ، چه آثاری به دنبال دارد؟ (۴ مورد بنویسید)	۲
۳	در مورد مسائل زندگی و تصمیم گیری های مهم خودمان باید با چه کسانی مشورت کنیم؟ توضیح دهید.	۲
۴	عوامل انسانی مؤثر در کشاورزی را در جدول زیر بنویسید. www.mamplus.com ۱- نیروی کار ۲- ۳- ۴-	۱/۵
۵	چرا میوه و سبزیجات ایران نسبت به بسیاری از کشورهای دیگر خوش مزه تر و خوش عطرتر است؟	۱

۶	چگونه می توانیم از کشاورزان خوب کشورمان حمایت کنیم؟	۱
۷	دو نمونه از مواردی را که باعث جلوگیری از اسراف می شود نام ببرید.	۱
۸	کشت گلخانه ای را کامل توضیح دهید.	۲
۹	..... و ..... خوراک روزانه و غذای اصلی مردم کشور ما است.	۱
۱۰	کدام یک از موارد زیر جزء عوامل انسانی کشاورزی قرار دارند؟ ☐۱) خاک ☐۲) آب و هوا ☐۳) ابزار و وسایل ☐۴) آب	۰/۵
۱۱	درخت خرما در مناطق رشد می کند.	۰/۵
۱۲	مراحل مختلف کشاورزی را نام ببرید . (سه مورد) www.mamplus.com	۱/۵
۱۳	در کشاورزی به چه نوع نیروی کاری نیازمندیم؟	۱
۱۴	چرا باید از دوستی های افراطی پرهیز کرد؟ توضیح دهید.	۲
۱۵	اولین گام در تصمیم گیری است.	۰/۵
۱۶	بخش وسیعی از کشور ما در چه مناطقی قرار دارد؟ ☐۱) خشک و مرطوب ☐۲) جنگل های وسیع و مرطوب ☐۳) خشک و بیابانی ☐۴) خشک و نیمه خشک	۰/۵

9	آموزشگاه علمی آموزشی بیست		اداره آموزش و پرورش شهرستان میبد		
زمان	طراح	پایه/کلاس	آموزگار	نام خانوادگی	نام
۱۵ دقیقه	محمد طاها ایمانی	ششم			

امتیاز	آزمونک درس اول تا چهارم از کتاب اجتماعی ششم ابتدایی	ردیف
وضعیت(بازخورد کلی آموزگار):	➢ با هرکسی می توان دوستی کرد وهمه ی افراد برای دوستی شایستگی دارند . ( ) ➢ برای اینکه خوب تصمیم بگیریم ، باید نتایج هر انتخاب را پیش بینی کنیم . ( ) ➢ برای گرفتن تصمیم های مهم زندگی دوستان، بهترین مشاور هستند. ( ) ➢ رفتار واخلاق دوستان برما تأثیر می گذارد . ( )	صحیح - غلط
	*یکی از نکات مهم در تصمیم گیری ها استفاده از فکر وتجربه دیگران است به این کار..... می گویند. الف) مناظره ب) تجربه اندوزی ج) مشورت د) استقلال * در آداب دوستی کدام موضوع بیشتر اهمیت دارد ؟ الف) داشتن دوستان زیاد ب) حفظ دوستی ج) عیب جویی نکردن د) انتخاب دوست * در برابر درخواست های نا بجای دوستان از ما ، چگونه باید رفتار کنیم ؟ الف) ناراحت شویم ب) نه بگوییم ج) خجالت بکشیم د) قبول کنیم	چهار گزینه ای
	✓ انسان موجودی ..... است ونمی تواند تنها زندگی کند. www.mamplus.com ✓ همه ی تصمیماتی که ما می گیریم ،..... دارند. ✓ به انتخاب یک یا چند مورد ، وکنار گذاشتن بقیه موارد ، ..... می گویند.	جای خالی
	الف) دوستی های افراطی چه زیانی دارد ؟ ب) سه مورد از فواید یک دوست خوب را نام ببرید . ج) در هنگام تصمیم گیری به چه نکاتی توجه کنیم ؟ د) برای حفظ دوستی ها چه کارهایی باید انجام دهیم ؟ هـ) علی تصمیم گرفته هر روز نیم ساعت ورزش کند . این تصمیم مثبت است یا منفی ؟ چرا؟	تشریحی

امضا یکی از والدین:	امضا آموزگار:	دانش آموز عزیزم: سعی کن سوال را خوب بخوانی تا بتوانی پاسخ درست دهی.

جمهوری اسلامی ایران
وزارت آموزش و پرورش
اداره کل آموزش و پرورش استان فارس
اداره آموزش و پرورش شهرستان قیروکارزین
آموزشگاه خدیجه کبری (س)

نام: .....
نام خانوادگی: .....
نام پدر: .....

آزمون: مطالعات اجتماعی (۴-۱)
پایه: ششم دبستان
تاریخ: .....

۱- اخلاق و رفتار دوستان بر یکدیگر تأثیر می‌گذارد. www.mamplus.com صحیح ☐ غلط ☐

۲- دوستی‌ها حد و مرز مشخصی ندارند. صحیح ☐ غلط ☐

۳- همه‌ی تصمیماتی که ما می گیریم، نتایج مثبت دارند. صحیح ☐ غلط ☐

۴- تصمیم نگرفتن، یا تصمیم گیری را به زمان آینده موکول کردن، کار صحیحی است. صحیح ☐ غلط ☐

۵- این سخن از کیست؟ *«با نیکان همدلی و رفاقت کن تا از آنان باشی و از بدان جدا شو تا از آنان نباشی.»*

الف) حضرت محمّد(ص) ☐ ب) امام علی(ع) ☐ ج) امام جعفر صادق(ع) ☐ د) امام حسن(ع) ☐

۶- امام علی (ع) فرموده اند: *«کسی را برای دوستی انتخاب کن که تو را از بدی‌ها و کارهای نامناسب باز دارد.»*
از این سخن امام علی(ع) چه نتیجه‌ای حاصل می‌شود؟

الف) دوست خوب، خیرخواه شماست. ☐ ب) دوست خوب، با شما صادق و یکرنگ است. ☐
ج) دوست خوب، خوش اخلاق و با ادب است. ☐ د) دوست خوب، باعث پیشرفت شما می شود. ☐

۷- چرا گاهی افراد در روابط با دوستان خود در برابر درخواست‌های نابجای آنها، نمی‌توانند «نه» بگویند؟

الف) می‌ترسند دوستانشان از دستشان ناراحت شوند. ☐ ب) خجالت می‌کشند. ☐
ج) از مسخره شدن توسط دوستانشان می‌ترسند. ☐ د) همه‌ی موارد ممکن است. ☐

۸- وقتی ما انتخاب‌هایی را که نتایج بدی دارند، کنار می‌گذاریم و آن انتخابی را که نتیجه‌ی مثبت دارد برمی‌گزینیم، در کدام مرحله از تصمیم گیری هستیم؟

الف) خوب فکر کردن ☐ ب) جمع آوری اطلاعات ☐
ج) انتخاب بهترین راه ☐ د) بررسی راه‌حل‌ها و پیش بینی نتایج هر انتخاب ☐

۹- پیدا کردن دوست ..... *(آسان / مشکل)* ؛ امّا نگهداری آن..... *(آسان / مشکل)* است.

۱۰- یکی از نکات مهم در تصمیم گیری، استفاده از فکر و تجربه‌ی دیگران است که به این کار ..... می‌گویند.

۱۱- سه مورد از مزایا و فواید داشتن دوستان خوب را بنویسید. www.mamplus.com

۱۲- به توصیه‌ی پیشوایان دینی، ما باید با چه کسانی دوستی کنیم و از دوستی با چه کسانی خودداری کنیم؟

۱۳- حفظ دوستی یعنی چه و چگونه می توانیم دوستی‌مان را حفظ کنیم؟

۱۴- جمله‌ی زیر را در یک بند کامل کنید.

هرگاه از دوستم خطایی ببینم، .....

.....

.....

۱۵- تصمیمات مهم، در چه بخش هایی از زندگی ما اثر می‌گذارند؟

۱۶- در هنگام انتخاب بهترین راه برای تصمیم گیری، چه سؤالاتی را باید از خود بپرسیم؟

بسمه تعالی

دبستان:

کلاس: **آزمون مطالعات اجتماعی ششم ابتدایی** **تاریخ:**

نام و نام خانوادگی: (درس ۱و۲و۳و۴) **مدت آزمون:**

۱- کدام یک از موارد زیر را خداوند در سرشت انسان‌ها قرار داده است؟ : www.mamplus.com

الف – خوش‌برخوردی ☐ ب - محبت کردن ☐

ج - با ادب بودن ☐ د - منظم بودن☐

۲- اولین مرحله از تصمیم‌گیری ..... است.

الف – خوب فکر کردن ☐ ب - انتخاب راه‌حل ☐

ج - پیش‌بینی نتایج ☐ د - جمع‌آوری اطلاعات☐

۳- پیشوایان بزرگ دینی توصیه می‌کنند تا از دوستی با چه کسانی خودداری کنیم؟

الف – افراد عاقل ☐ ب – افراد دروغگو☐

ج - افراد بخیل ☐ د - گزینه‌ی ب و ج درست است☐

۴- انسان موجودی ..... است و نمی‌تواند تنها زندگی کند.

۵- دوست خوب مایه‌ی ..... است.

۶- وابستگی زیاد از حد به دوست، ..... افراد را برهم می‌زند.

۷- بدترین افراد از نظر پیامبر اسلام چه کسانی هستند؟

۸- چرا گاهی در روابط دوستانه «نه»گفتن سخت است؟

۹- چه نکاتی را برای حفظ دوستی باید رعایت کنیم؟(سه مورد بنویسید)

۱۰- چگونه بفهمیم تصمیمی که گرفته‌ایم خوب است یا نه؟

۱۱- چرا انتخاب دوست یک موضوع مهمی است؟

۱۲- چرا برای دوستی‌ها حد و مرزی مشخص شده است؟

بسمه تعالی | آزمون مدادکاغذی اجتماعی مهرماه [illegible] | 12 | مدّت: ۴۰دقیقه

نام ونام خانوادگی:..... کلاس ششم ۲-دبستان فروغی – خانم پیرنیاکان

۱	گزینه ی صحیح راباعلامت × مشخص کنید. ۱-پیشوایان بزرگ دینی به ماتوصیه کردندازدوستی باچه کسانی خودداری کنیم؟ الف) بخیل ☐ ب) عاقل ☐ ج) باایمان ☐ د)نیکوکار ☐ ۲- اینکه مابادوستانمان چه رفتارهایی داشته باشیم تادوستی ادامه پیداکند،کدام گزینه می باشد؟ الف) حدومرزدوستی ☐ ب) حفظ دوستی ☐ ج) دوستی های افراطی ☐ د) پیداکردن دوست ☐ ۳- تصمیمات مهم درچه چیزهایی اثرمی گذارند؟ الف) اخلاق ورفتار ☐ ب) سلامتی ☐ ج) وضع تحصیل ☐ د) همه ی موارد ☐ ۴- چگونه می توان فهمیدکه فردی تصمیم خوبی گرفته است یانه؟ الف) ازروی ناراحتی فرد ☐ ب) ازروی تجربه ی فرد ☐ ج) ازروی نتایج تصمیم ☐ د) ازروی خوشحالی فرد ☐
۲	۱- خداونددرسرشت ماانسانها میل به ..... و..... ونیازبرقراری ارتباط قرارداده است. ۲- به دوست ..... باشیم ودرغیاب دوستمان هم ازاو ..... کنیم. ۳- تصمیم گیری یعنی ..... ۴- درآخرین مرحله ی تصمیم گیری ..... راانتخاب می کنیم.
۳	سوالات صحیح وغلط www.mamplus.com ۱- انسان موجودی اجتماعی است. ص ○ غ ○ ۲- دربرابرخواسته های دوستانمان نبایدنه بگوییم . ص ○ غ ○ ۳- همه ی تصمیماتی که می گیریم ،نتایج وآثاری دارند . ص ○ غ ○ ۴- تصمیمات ناگهانی وباعجله گاهی اوقات زیانهایی به بارمی آورند. ص ○ غ ○
۴	پیامبراکرم (ص) درباره ی بدترین افرادچه می فرمایند؟
۵	چرابایدازدوستی های افراطی پرهیزکرد؟

۶	ازتصمیمات زیرکدام مثبت است وکدام منفی؟ چرا؟ الف)زهراتصمیم گرفته است که خوراکی غیرمجازنخورد. ب) محسن تصمیم گرفته فردابادوستانش ترقه بازی کند.
۷	ازسوالاتی که هنگام تصمیم گیری ازخودمان می پرسیم ،۲موردبنویسید.

عزیزانم موفق وسربلندباشید.

www.mamplus.com

ملاک ها	تسط کامل	تسلط خوب	تسلط متوسط	تسلط کم	تسلط خیلی کم
۱- دوستی واهمیت دوستی وویژگیهای دوست خوب رامی داند. [سوال اقسمت اول،سوال ۲قسمت اول،سوال ۳قسمت اول وسوال ۴]					
۲- آداب دوستی رامی شناسد. [سوال اقسمت دوم،سوال ۲قسمت دوم ،سوال ۳قسمت دوم وسوال ۵]					
۳- تصمیم گیری واینکه چراتصمیم گیری کارمهمی است رامی داند. [سوال اقسمت سوم ،سوال ۲قسمت سوم ،سوال ۳قسمت سوم وسوال ٦]					
۴- چگونه تصمیم گرفتن ومراحل آن رامی داند. [سوال۱قسمت ۴،سوال ۲قسمت ۴،سوال ۳قسمت ۴وسوال ۷]					

خودسنجی

ازنوشته خودراضی هستم، چون.....

برای اینکه بیشتر یادبگیرم باید،.....

بازخورد توصیفی:.....

.....

نام ونام خانوادگی :	آموزش وپرورش شهرستان	مدت آزمون:
شماره :	آموزشگاه	13 تاریخ :
نام پدر :	آزمون اجتماعی پایه ششم (۴-۱)	تعداد صفحات : ۲

الف: پاسخ صحیح را مشخص کنید.

۱-یکی از نکات مهم در تصمیم گیری ها استفاده از فکر وتجربه دیگران است به این کار..... می گویند.

الف: مناظره ○ ب:تجربه اندوزی ○ ج: مشورت ○ د: استقلال ○

۲- در آداب دوستی کدام موضوع بیشتر اهمیت دارد ؟

الف:داشتن دوستان زیاد ○ ب: حفظ دوستی ○ ج:عیب جویی نکردن ○ د: انتخاب دوست ○

۳- این سخن از کیست ؟ «با نیکان همدلی ورفاقت کن تا از آنان باشی واز بدان دور شو تا از آنان نباشی .»

الف:امام حسین (ع) ○ ب:امام علی (ع) ○ ج: پیامبر اکرم (ص) ○ د: امام سجاد (ع) ○

۴- در برابر درخواست های نا بجای دوستان از ما ، چگونه باید رفتار کنیم ؟

الف: ناراحت شویم ○ ب: نه بگوییم ○ ج: خجالت بکشیم ○ د: قبول کنیم ○

۵- در کدام گزینه ی زیر ،هیچ گونه تصمیم گیری وجود ندارد ؟

الف : ایمان می خواهد اتاق خود را تمیز کند. ○ ب: حسین کفش دلخواه خود را خریداری کرد. ○

ج: سعید باید با پدر ومادرش به مهمانی برود . ○ د: علی می خواهد تکالیفش را مرتب انجام دهد. ○

ب) صحیح یا غلط بودن عبارات زیر را مشخص کنید.

	صحیح	غلط
۶- با هرکسی می توان دوستی کرد وهمه ی افراد برای دوستی شایستگی دارند .	○	○
۷- برای اینکه خوب تصمیم بگیریم ، باید نتایج هر انتخاب را پیش بینی کنیم .	○	○
۸- برای گرفتن تصمیم های مهم زندگی دوستان، بهترین مشاور هستند.	○	○
۹- رفتار واخلاق دوستان برما تأثیر می گذارد .	○	○

ج) جاهای خالی را باکلمات مناسب کامل کنید. www.mamplus.com

۱۰- انسان موجودی ..... است ونمی تواند تنها زندگی کند.

۱۱- به انتخاب یک یا چند مورد ، وکنار گذاشتن بقیه موارد ، ..... می گویند.

۱۲- بدترین افراد کسانی هستند که میان مردم ..... می کنند و بین دوستان جدایی می اندازند.

۱۳- همه ی تصمیماتی که ما می گیریم ، نتایج و ..... دارند.

۱۴-

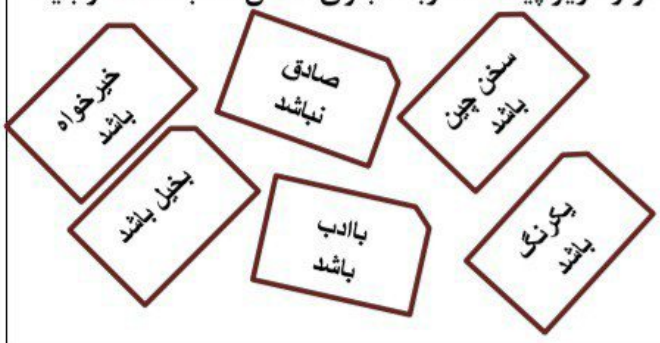

فاطمه می خواهد ویژگی های یک دوست خوب را از موارد زیر پیدا کند وبه تابلوی کلاس نصب کند . او باید کدام موارد را انتخاب کند ؟

.....

.....

.....

د) به سؤالات زیر پاسخ دهید . www.mamplus.com

۱۵- علی تصمیم گرفته هر روز نیم ساعت ورزش کند . این تصمیم مثبت است یا منفی ؟ چرا؟

۱۶- دوستی های افراطی چه زیانی دارد ؟

۱۷- سه مورد از فواید یک دوست خوب را نام ببرید .

۱۸-

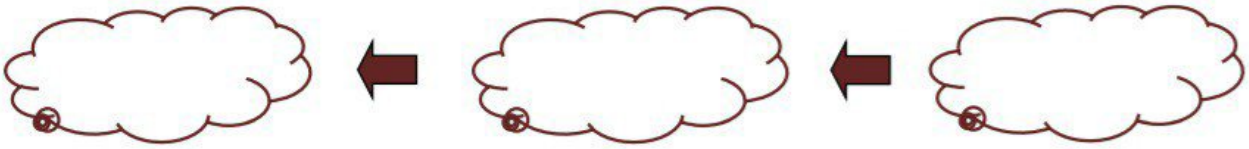

حسین برای انتخاب تیم فوتبال خود هنوز تصمیم نگرفته است به او در تصمیم گیری کمک کنید؟

۱۹- در هنگام تصمیم گیری به چه نکاتی توجه کنیم ؟

۲۰- برای حفظ دوستی ها چه کارهایی باید انجام دهیم ؟

موفق وسرفراز باشید

آموزگار پایه ششم خ جنامی

اداره آموزش و پرورش شهرستان میبد	آموزشگاه		وضعیت فرد
کلاس	اجتماعی	پایه: ششم ابتدایی	14
	آبان ماه(دروس ۴-۶)	مدت زمان: ۵۰دقیقه	
نام	نام خانوادگی	آموزگار/طراح	استان
		طیبی- حسینی	یزد-خراسان رضوی

وزارت آموزش و پرورش

ردیف	سؤالات	وضعیت
صحیح-غلط	➢ هنگام تصمیم گیری اولین کاری که باید انجام دهیم این است که درباره ی موضوع خوب فکر کنیم. ( )	خ-خ
	➢ کود و سموم شیمیایی جزو عوامل مصنوعی در کشاورزی قرار نمی گیرند. ( )	خوب
	➢ گندم گیاهی یک ساله است و به دو شکل پاییزه و بهاره کشت می شود. ( )	ق-ق
	➢ باغداری یعنی کشت گیاهانی که بعد از کاشت دانه حداکثر تا یکسال محصول می دهند. ( )	ن-ت
	➢ اکثر استان های شرق کشور (از جمله خراسان رضوی و...) قادر به کشت برنج خواهند بود. ( )	
	➢ محصولات سردسیری ایران مانند خرما و پسته به دلیل مرغوب بودن به خارج صادر می شوند. ( )	
تست	*کدام یک از محصولات زیر را طریق زراعت به دست نمی آید؟ www.mamplus.com	خ-خ
	۱) گندم ۲) گوجه فرنگی ۳) پرتقال ۴) هویج	
	*این سخن از کیست: «کشاورزی و درخت کاری کنید، به خدا قسم هیچ کاری برای مردم، حلال تر و پاکیزه تر از آن نیست»	خوب
	۱) امام علی(ع) ۲)امام جعفرصادق(ع) ۳) امام موسی کاظم(ع) ۴)امام حسین(ع)	
	*استفاده از فکر و تجربه دیگران، یکی از نکات مهم تصمیم گیری است. به این کار چه می گویند؟	ق-ق
	۱)پیگیری ۲)تحقیق ۳)سنجش ۴) مشورت	
	*کدامیک از گزینه های زیر مربوط به مرحله «داشت» در کشاورزی است؟	ن-ت
	۱)شخم زدن ۲)چیدن محصول ۳)کندن علف هرز ۴) درو کردن	
	*کشت کدامیک از محصولات زیر، به روش گلخانه ای انجام نمی شود؟	
	۱)برنج ۲)قارچ خوراکی ۳)خیار سبز ۴) گوجه	
جای خالی	✓ برای اینکه خوب تصمیم بگیریم باید .....هر انتخاب را پیش بینی کنیم.	خ-خ
	✓ مهمترین منبع غذایی کشور ما..... (غلات-حبوبات) است.	خوب
	✓ ..... و ..... دو فعالیت مهم در کشاورزی هستند.	ق-ق
	✓ خوراک روزانه و غذای اصلی مردم کشور ما ..... و ..... است.	ن-ت
	✓ کشت گلخانه ای در مقایسه با سایر کشت ها از نظر صرفه جویی در مصرف..... بسیار بهتر است.	
	✓ خوراک روزانه و غذای اصلی مردم کشور ما ..... و ..... است.	

کوتاه پاسخ	به سوالات زیر پاسخ کوتاه دهید. الف) کنار گذاشتن انتخاب هایی که نتیجه بدی دارند در کدام مرحله تصمیم گیری قرار دارد؟ ب) یکی از گروه های مهم گیاهان زراعی، حبوبات هستند. از این دسته دو نمونه مثال بزنید. ج) یک نمونه از زمین های مناسب کشاورزی را بنویسید. د) آب مورد نیاز کشاورزی چگونه تأمین می شود؟ هـ) کشاورز و بذر به ترتیب جزء کدام قسمت از عوامل انسانی می باشد؟	خ-خ خوب ق-ق ن-ت
مقایسه	الف)تفاوت زراعت و باغداری را بنویسید. (۱مورد) www.mamplus.com ب)در کشاورزی مرحله «کاشت» با «برداشت» را مقایسه کنید؟ ج) کشت گلخانه ای با روش سنتی مقایسه نمایید. (۲مورد)	خ-خ خوب ق-ق ن-ت
علت یابی	الف) علت خوش عطر و خوش مزه بودن میوه های کشور ایران چیست؟ ب) به چه علت در کشور ایران میتوان محصولات مختلفی همچون سیب زمینی و خرما بدست آورد؟ ج)به چه منظور بعضی از محصولات را در سردخانه نگهداری می کنند؟ د)علت اصلی کشت برنج در شهرهای شمالی چیست؟	خ-خ خوب ق-ق ن-ت
تالیفی	الف) هر کشاورز تلاش می کند تا محصول خوب و با کیفیتی را به بازار عرضه کند ولی در حین فروش محصولات خود، با مشکلاتی رو به رو می شود. چند نمونه از مشکلات را نام ببرید. ب) تصور کنید روزی وزیر جهاد کشاورزی خواهید شد. چه اقداماتی برای بهبود وضع کشاورزی ایران انجام می دهید؟ ج) اگر به عنوان یک کشاورز بخواهید در شهرستان خود، شروع به کار کشاورزی کنید. چه محصولاتی را کشت می کنید؟ چرا؟	خ-خ خوب ق-ق ن-ت

خیلی خوب ◯ خوب ◯ قابل قبول ◯ نیاز به تلاش ◯

دانش آموز عزیزم: آینده در دستان توست، پس به بهترین شکل آن را بساز	امضا آموزگار:	امضا یکی از والدین:

به نام خدای مهربان

اداره آموزش و پرورش منطقه یک تهران

کلاس: ششم / .....

15

دبستان پسرانه رشد ۱

آزمون مکاتبه ای (۱)

مطالعات اجتماعی (فصل ۱ و ۲ و ۳)

نام و نام خانوادگی:

ردیف	شرح سوال
۱	گزینه ی صحیح را انتخاب کنید. (۲/۵ نمره) الف) جمله ی : « هر کس ادب ندارد ، عقل هم ندارد» از کیست؟ ☐۱) حضرت علی (ع) ☐۲) امام حسن(ع) ☐۳) حضرت محمد(ص) ☐۴) امام جعفر صادق (ع) ب) اولین مرحله ی تصمیم گیری کدام است؟ ☐۱)بررسی راه حل ها و پیش بینی نتایج هر انتخاب ☐۲) خوب فکر کردن و پرس و جو ☐۳) انتخاب بهترین راه ☐۴) هیچکدام ج) کدامیک از موارد زیر مربوط به عوامل طبیعی کشاورزی است؟ ☐۱) سرمایه ☐۲)آب ☐۳) مواد ☐۴) نیروی کار د) گیاهی یک ساله است و به دو شکل پائیزه و بهاره کشت می شود و کشت آن در همه استان های کشور ما رایج است: ☐۱) برنج ☐۲) گندم ☐۳) گوجه فرنگی ☐۴) هویج هـ) مهمترین منبع غذایی انسان کدام است؟ ☐۱) غلات ☐۲) حبوبات ☐۳) محصولات جالیزی ☐۴) میوه
۲	جملات درست یا نادرست را مشخص نمایید. (۲/۵ نمره) www.mamplus.com الف) کشاورزی دو مرحله عمده دارد ، کاشت و برداشت ☐درست ☐نادرست ب) به ابزار و وسایل مخصوص کشاورزی برای شخم زدن ، آبیاری و ... نیروی کار می گویند. ☐درست ☐نادرست ج) تصمیمات مهم در اخلاق و رفتار ، سلامتی و وضع تحصیل ، در آینده ی ما اثر می گذارد. ☐درست ☐نادرست د) وقتی ما تصمیم می گیریم یعنی از بین دو یا چند چیز ، مـواردی را انـتخاب می کنـیم و مواردی را کنار می گذاریم . ☐درست ☐نادرست هـ) رفتار و اخلاق دوستان در ما اثر می گذارد و ما نیز تأثیراتی بر روی دوستان خود داریم. ☐درست ☐نادرست
۳	جاهای خای را با واژه های مناسب کامل کنید. (۲/۵ نمره) الف) انسان موجودی است و نمی تواند تنها زندگی کند. ب) پیدا کردن دوست آسان است اما نگهداری آن

	ج) امروزه یکی از روشهای نو در کشاورزی ، ایجاد یا یک محیط مصنوعی برای کشت گیاهان است. د) بعضی محصولات گرمسیری مانند خرما و ایران به دلیل مرغوب بودن ، به خارج از کشور صادر می شود. هـ) چون ایران یک کشور است، میوه ها و سبزیجات آن نسبت به بسیاری از کشورهای دیگر ، خوش عطرتر و خوشمزه تر است.
۴	این جمله از کیست؟ (۰/۵ نمره) « دوست خوب خوش اخلاق و با ادب است»
۵	مشورت را تعریف کنید. (۱ نمره) www.mamplus.com
۶	سرمایه چه تأثیری در کشاورزی دارد، توضیح دهید. (۱ نمره)
۷	زراعت و باغداری را با یکدیگر مقایسه نمایید و تفاوت آنها را بنویسید. (۲ نمره)
۸	کشت گلخانه ای را کامل توضیح دهید. (۲ نمره)

۹ این اخبار از روزنامه ها برداشته شده است. هریک از آن ها مربوط به کدام عوامل مؤثر بر کشاورزی است، طبیعی یا انسانی ؟ (۲/۵ نمره)

الف) هجوم آفت سن* در مزارع گندم در ناحیه ی کرمان خسارات زیادی به محصول کشاورزان وارد نمود.

*سن حشره ای است که می تواند به محصولات کشاورزی آسیب برساند.

☐طبیعی ☐انسانی

ب) سازمان غله ی کشور اعلام کرد که محصول گندم کشاورزان به موقع خریداری می شود. ☐طبیعی ☐انسانی

ج) اداره ی کشاورزی ورامین از کشاورزان خواست برای تهیه ی سم و کود به قیمت تعاونی ، به این اداره مراجعه کنند.

☐طبیعی ☐انسانی

د) بارش ناگهانی تگرگ در اردبیل به شکوفه های درختان میوه آسیب جدّی وارد نموده است. ☐طبیعی ☐انسانی

هـ) رئیس اداره ی کشاورزی فیروز آباد به خبرنگار گفت : « وجود آب و آفتاب کافی در این ناحیه امکان دوبار برداشت محصول در سال را به ما می دهد»

☐طبیعی ☐انسانی

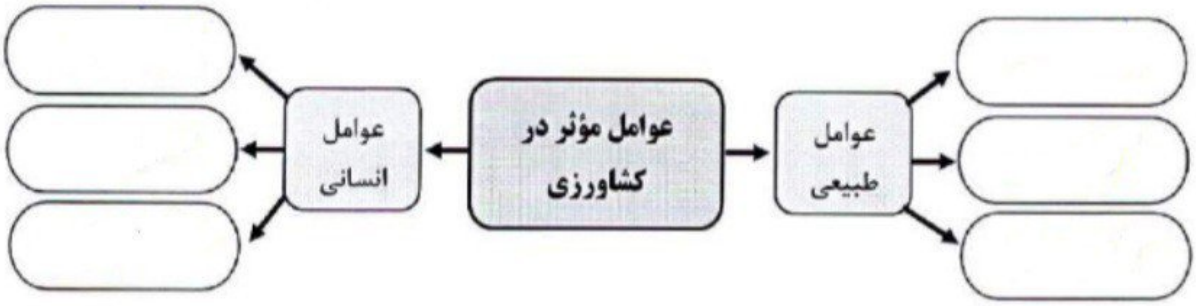

۱۰ نمودار را تکمیل کنید. (۳/۵ نمره)

www.mamplus.com

ـ گزینه ی صحیح را با علامت × مشخص کنید.

۱ ـ منظور از ضرب المثل رو به رو چیست ؟ « پیدا کردن دوست آسان است ؛ اما نگه داری آن مشکل ! »

۱) وابستگی زیاد به دوست O
۲) داشتن حس خیرخواهی O
۳) اهمیت حفظ دوستی O
۴) چگونگی انتخاب دوست O

۲ ـ آیه ی شریفه ی « وَاَمرُهُم شوری بَینَهم » اشاره به کدام مورد است ؟

۱) مشورت کردن O
۲) خوب فکر کردن O
۳) انتخاب کردن O
۴) پیش بینی نتایج هر انتخاب O

۳ ـ کدام مورد از عوامل انسانی موثر در کشاورزی نیست ؟

۱) نیروی کار O
۲) سرمایه O
۳) خاک O
۴) ابزار و وسایل O

۴ ـ مهم ترین منبع غذایی ما کدام است ؟

۱) غلات O
۲) حبوبات O
۳) محصولات جالیزی O
۴) محصولات گلخانه ای O

۵ ـ کدام مورد به « طلای سیاه » معروف است ؟

۱) زباله های اتمی O
۲) گاز O
۳) زغال سنگ O
۴) نفت O

ـ جاهای خالی را با کلمات مناسب کامل کنید. www.mamplus.com

۶ ـ همه ی افراد برای دوستی و رفاقت ..... ندارند.

۷ ـ در آخرین مرحله ی تصمیم گیری ، ..... را انتخاب می کنیم.

۸ ـ آب مورد نیاز کشاورزی از آب ..... و ..... تامین می شود.

۹ ـ بعضی محصولات گرمسیری مانند ..... و ..... به دلیل مرغوب بودن از ایران به خارج از کشور صادر می شود.

۱۰ ـ علاوه برنفت و گاز ، بیش ترین انرژی ای که ما از آن استفاده می کنیم، ..... است.

ـ به سؤالات زیر پاسخ کامل دهید.

۱۱ ـ چرا گاهی در روابط دوستانه « نه گفتن » این قدر سخت است ؟

۱۲ ـ در موقع تصمیم گیری به چه نکاتی باید توجه کنیم ؟

۱۳ ـ از چه زمین هایی می توان محصول فراوان به دست آورد ؟

۱۴ ـ اصطلاحات زیر را تعریف کنید و برای هر کدام دو مورد مثال بزنید.

زراعت : .....

.....

کشت گلخانه ای : .....

.....

.....

۱۵ ـ سوخت فسیلی چیست ؟

بسمه تعالی

آزمون اول مطالعات اجتماعی ششم

نام و نام خانوادگی: درس های پنجم تا هفتم مدت آزمون: ۴۵ دقیقه

---

۱) کشاورزی چند مرحله دارد؟ www.mamplus.com

۲) چه عواملی در کشاورزی موثرند؟ نام ببرید و سپس موارد آن عامل را بنویسید.

۳) چرا میوه و سبزیجات در ایران نسبت به سایر کشورها خوش عطرتر و خوشمزه تر است؟

۴) دو فعالیت مهم کشاورزی را نام ببرید و هر کدام را توضیح دهید.

۵) گندم چگونه گیاهی است؟

۶) برنج چگونه گیاهی است؟

۷) بعد از غلات، مهم ترین منبع غذایی ما چیست؟

۸) درباره کشت گلخانه ای توضیح دهید.

۹) درباره باغداری توضیح دهید.

۱۰) امام جعفر صادق (ع) درباره کشاورزی چه فرمودند؟

۱۱) درباره سوخت های فسیلی چه می دانید؟

۱۲) برق مورد نیاز ما از چه طریق تولید می شود؟

۱۳) برق حرارتی را توضیح دهید.

۱۴) برق آبی را توضیح دهید.

۱۵) بیشتر منابع نفتی ایران در کدام قسمت کشور قرار دارد؟

۱۶) بیشتر منابع گازی ایران در کدام قسمت کشور قرار دارد؟

- می توانید یک سوال را به دلخواه پاسخ ندهید.

موفق و پیروز باشید.

سپیده صابری

نام: آزمون آبان ماه مطالعات اجتماعی

نام خانوادگی : (درس ۵ تا۸) 18 نام آموزگار:علی مقدم

الف) گزینه ی صحیح را انتخاب کنید

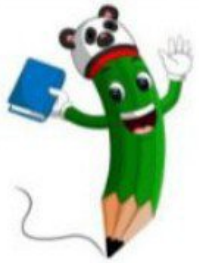

۱.بخش وسیعی از کشور ما در چه مناطقی قرار دارد؟

الف) خشک ونیمه خشک √ ب) خشک ومرطوب ☐

ج) خشک وبیابانی ☐ د) جنگل های وسیع ومرطوب ☐

۲. کدام یک، میوه ای گرمسیری است؟

الف) هلو ☐ ب) زردآلو ☐ ج) آلبالو ☐ د) پسته √

۳.منابع گاز شمال شرقی ایران، در کدام استان قرار دارد؟

الف) خراسان رضوی √ ب) خراسان شمالی ☐ ج) گلستان ☐ د) خراسان جنوبی ☐

٤.در حال حاضر بیشترین انرژی مورد نیاز انسان از چه منابعی تأمین می شود؟

الف) انرژی هسته ای ☐ ب) سوخت های فسیلی √ ج) انرژی های نو ☐ د) انرژی های قابل تجدید ☐

ب) صحیح یا غلط بودن جملات زیر را مشخص کنید

www.mamplus.com

۱.متوسط بارندگی سالانه ی ایران، حدود ۸۰۰ میلی متر است ص ☐ غ √

۲.به سوخت های فسیلی منابع غیر قابل تجدید نیز می گویند ص √ غ ☐

۳.زراعت وباغداری دو فعالیت مهم کشاورزی هستند ص √ غ ☐

٤.اولین چاه نفت ایران در استان بوشهر کشف شد ص ☐ غ √

ج) جاهای خالی را با کلمات مناسب پر کنید

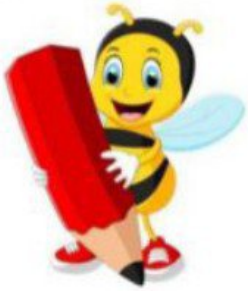

۱.به ساعت ۷ تا ۱۱ شب، ساعت پیک یا اوج بار می گویند

۲.صادرات و واردات نفت وگاز بزرگترین تجارت جهان امروزی است

۳. کشاورزی سه مرحله ی عمده ی کاشت، داشت و برداشت دارد

٤. گندم و برنج غذای اصلی مردم ایران است

د) کامل کنید

عوامل طبیعی
مؤثر بر کشاورزی

عوامل انسانی
مؤثر بر کشاورزی

ی) با توجه به محصولات زیر، جدول را کامل کنید

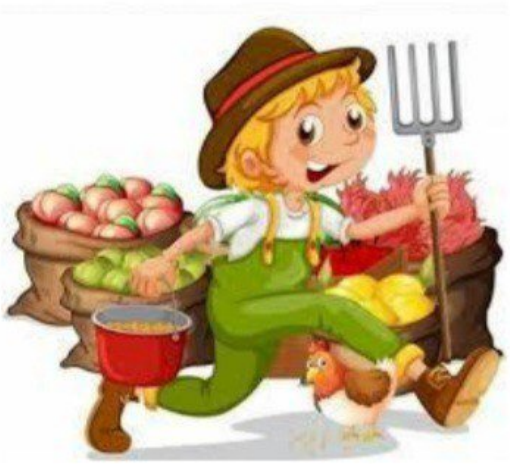

گوجه بادمجان
لپه جو
عدس
خیار برنج

www.mamplus.com

غلات	حبوبات	محصولات جالیزی

و) به سوالات زیر پاسخ دهید

۱.

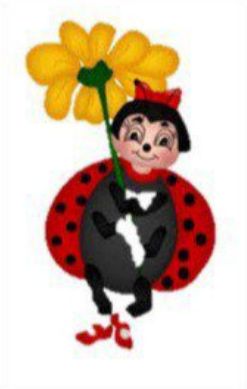

بیشتر منابع نفتی ایران در کدام نواحی ودر کدام استان ها وجود دارد؟

۲.تفاوت انرژی های نو و سوخت های فسیلی در چیست؟

۳. اصطلاحات زیر را تعریف کنید

کشت گلخانه ای:

برق حرارتی:

٤.

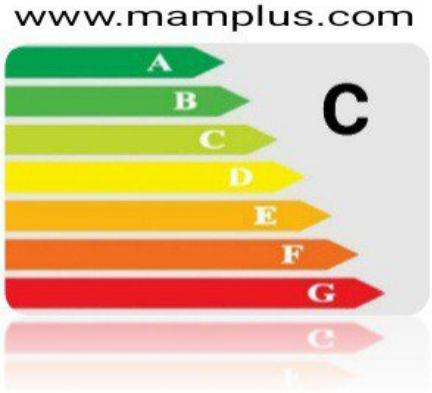

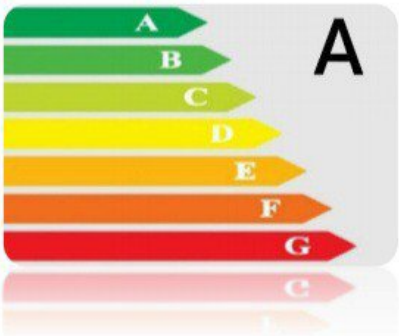

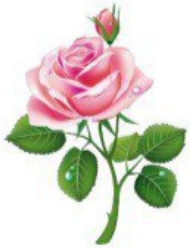

بر روی دو یخچال برچسب های انرژی زیر نصب شده است .خرید کدام یخچال بهتر است؟ چرا؟

موفق وپیروز باشید

باسمه تعالی

نام و نام خانوادگی : « آزمون آبان ماه دروس ۵ تا ۸ مطالعات اجتماعی » پایه ششم 19

ردیف	سوالات		
الف	**درست یا نادرست بودن گزینه های زیر را با علامت × مشخص کنید .**	**درست**	**نادرست**
	۱- در گلخانه ها ، فقط گل ها و گیاهان زینتی را پرورش می دهند .	☐	☐
	۲- بعد از غلا ت مهم ترین منبع غذایی محصولات جالیزی است .	☐	☐
	۳- آب و هوا در کشورمان متنوع نیست .	☐	☐
	٤- در اطراف تهران و قم هم گاز کشف شده و استخراج می شود .	☐	☐
ب	**گزینه درست را با علامت × مشخص کنید .**		
	۱-کدامیک از عوامل انسانی در کشاورزی است ؟		
	الف) آب ☐ ب) خاک ☐ ج) آب وهوا ☐ د) سرمایه ☐		
	۲- برنج در چه آب وهوایی رشد می کند ؟		
	الف) گرمسیری ☐ ب) سردسیری ☐ ج) معتدل و مرطوب ☐ د) هر سه مورد ☐		
	۳- کدامیک جزو مواد در کشاورزی نیست ؟		
	الف) بذر ☐ ب) خاک ☐ ج) کود ☐ د) سم ☐		
	٤- کدامیک از فعالیت های زیر باغداری است ؟		
	الف)غلات ☐ ب) حبوبات ☐ ج) محصولات جالیزی ☐ د) درختان میوه ☐		
	۵- مهمترین منبع غذایی کشورمان کدام است ؟		
	الف)غلات ☐ ب) حبوبات ☐ ج) محصولات جالیزی ☐ د) هر سه مورد ☐		
	٦- بیشتر انرژی مصرفی کشومان ازکدام است ؟ www.mamplus.com		
	الف)نفت ☐ ب) گاز ☐ ج) برق ☐ د) نفت و گاز ☐		
	۷- بیشتر منابع نفتی جنوب غربی ، در کدام استان است ؟		
	الف)فارس ☐ ب) خوزستان ☐ ج) کرمانشاه ☐ د) بوشهر ☐		
	۸- اولین چاه نفت در کدام شهر حفر شده است ؟		
	الف)اهواز ☐ ب) مسجدسلیمان ☐ ج) کرمانشاه ☐ د) بندرعباس ☐		
	۹- کدامیک کمترین منبع انرژی در جهان را دارد ؟		
	الف)انرژی هسته ای ☐ ب) سوختهای فسیلی ☐ ج) انرژی های قابل تجدید ☐ د) انرژی برق ☐		
	۱۰- تفاوت مهم انرژی هسته ای با سایر انرژی ها چیست ؟		
	الف)آلودگی ندارد ☐ ب) در دسترس است ☐ ج) تجدیدشدنی است ☐ د) تولید زیاد انرژی ☐		
	۱۱- در کدام استان کشورمان نیروگاه اتمی ساخته شده است ؟		
	الف)یزد ☐ ب) سمنان ☐ ج) بوشهر ☐ د) فارس ☐		
ج	**در جای خالی عبارت مناسب بگذارید.**		
	الف)عوامل طبیعی در کشاورزی شامل آب وهوا و ..... و ..... هستند .		
	ب) خاک های ..... یا ..... در نواحی خشک ، استعداد کشاورزی ندارند .		
	پ) دو فعالیت مهم کشاورزی ..... و ..... هستند .		
	ت) باغداری کشت و پرورش ..... است که بعد از گذشت یک یا چند سال ، محصول می دهند .		
	ث) از شکافتن هسته ی عنصر ..... ، انرژی هسته ای به دست می آید .		

	ج) روش های تولید برق عبارتند از ..... و ..... چ) بیشتر منابع نفتی غرب کشور ، در استان ..... قرار دارد .
د	**به پرسش های زیر پاسخ تشریحی دهید .**
	۱-مراحل کشاورزی را نام ببرید و یک مورد را تعریف کنید .
	۲- را ه های درست مصرف کردن انرژی برق را نام ببرید ؟ (۳ مورد)
	۳- منابع گاز درجنوب و شمال شرقی کشور را نام ببرید .
	٤- تولید برق حرارتی را تعریف کنید .
	٥- چرا نباید تمام نفت و گاز کشورمان را استخراج کنیم ؟
	٦- ویژگی های انرژی های تجدیدپذیر کدامند ؟ www.mamplus.com
	۷- از انرژی خورشید چه استفاده هایی می شود ؟
	۸- برچسب انرژی چیست و چه کاربردی دارد ؟
	۹- کدام انرژی مهمترین منابع مصرف انرژی در دنیای امروز هستند ؟ چرا ؟
	۱۰- چرا تمام کشورها به سوخت هسته ای دسترسی ندارند ؟
	۱۱- نفت چگونه تشکیل می شود ؟
	۱۲- چرا با روش گلخانه ای می توان هر محصولی را پرورش داد ؟

" عزیزانم همگی موفق باشید "

بسمه تعالی

20

:دبستان

:کلاس

:نام و نام خانوادگی

آزمون مطالعات اجتماعی ششم ابتدایی

((درس 5و6و7و8

:تاریخ

:مدت آزمون

1- ..... خوراک روزانه و غذای اصلی مردم کشور ما می¬باشد. www.mamplus.com

الف – حبوبات ☐ ب - سبزیجات ☐ ج - گندم و برنج ☐ د - گوشت☐

2- کدامیک از موارد زیر از عوامل طبیعی کشاورزی نمی¬باشد؟

الف – خاک ☐ ب - مواد☐ ج - آب ☐ د - آب و هوا☐

3- علاوه بر نفت و گاز،بیشترین انرژی که ما از آن استفاده می¬کنیم ..... است.

الف – انرژی¬های نو ☐ ب - سوخت فسیلی☐ ج - زغال سنگ ☐ د - برق☐

4- بعد از غلات مهمترین منبع غذایی ..... و ..... می¬باشد.

5- ..... و ..... دو فعالیت مهم کشاورزی هستند.

6- کشور ایران از بزرگترین دارندگان منابع ..... در جهان می¬باشد.

7- امروزه همه¬ی کشورها تلاش می¬کنند ..... را جایگزین سوخت¬های فسیلی کنند.

8- مراحل کشاورزی را نام ببرید.

9- باغداری را تعریف کنید.

10- در چه زمین¬هایی می¬توان محصولات فراوانی بدست آورد؟چرا؟

11- نفت چگونه تشکیل می¬شود؟

12- به چه منابع انرژی ، انرژی¬های نو می¬گویند؟

13- انرژی هسته¬ای چگونه پدید می¬آید؟

باسمه تعالی

21

نام و نام خانوادگی: « ارزشیابی مطالعات اجتماعی ششم دروس ۱ تا ۸ »

الف جملات درست را با علامت (√) و نادرست را با علامت (×) مشخص کنید .

۱)زمین های پرشیب و سنگلاخ ، زمین های مناسبی برای کشت انواع گیاهان محسوب می شوند. ( )

۲) تصمیم گیری در زمان عصبانیت اشتباه است . ( )

۳) آب مورد نیاز برای کشاورزی در کشورمان تنها از راه آب های زیرزمینی تامین می شود . ( )

۴) تولید نیمی از برنج ، در شالیزارهای استان های شمالی ایران صورت می گیرد . ( )

۵) شهر شیراز دارای نیروگاه خورشیدی برای استفاده از نور خورشید ، جهت تامین انرژی است . ( )

۶) تصمیماتی که می گیریم نباید برخلاف شرع مقدس اسلام باشند . ( )

۷) در کشور ایران به دلیل کم آبی ، تنها کشت گلخانه ای انجام می شود . ( )

۸) حدود ۵ % برق در کشور به صورت حرارتی تولید می شود . ( )

ب گزینه ی درست را مشخص کنید .

۱)بیت زیر از کیست و با کدام موضوع در ارتباط است ؟

تو اول بگو با کیان زیستی — من آن گه بگویم که تو کیستی

الف) سعدی – نیاز به دوستی ☐ ب) حافظ – ویژگی های دوست خوب ☐

ج) سعدی – تاثیر دوستان بر یکدیگر ☐ د) حافظ – نیاز به دوستی ☐

۲) با توجه به فرمایشات حضرت علی (ع) کدام دوست را انتخاب می کنید ؟

الف) دوست عاقل و با ادب ☐ ب) دوست سخن چین ☐ ج)دوست دین دار ☐ د) گزینه ۱ و۳ صحیح اند ☐

۳) انرژی هسته ای از شکستن هسته ی اتم های بعضی از عناصر مثل ..... پدید می آید ؟

الف) طلا ☐ ب) آلومینیم ☐ ج) اورانیوم ☐ د) آهن ☐

۴) کدام یک برتری انرژی نو در مقایسه با سوخت فسیلی است ؟ www.mamplus.com

الف) انرژی های نو تمام نمی شوند . ☐

ب) انرژی های نو محیط زیست را آلوده نمی کنند . ☐

ج) انرژی های نو چون از بقایای گیاهان و جانوران حاصل می شوند ، هیچ گاه تمام نمی شوند . ☐

د) گزینه ی ۱ و ۲ صحیح است . ☐

۵) کدام استان کشورمان دارای معادن اورانیوم است ؟

الف) خوزستان ☐ ب) هرمزگان ☐ ج) یزد ☐ د) خراسان جنوبی ☐

۶) یک کیلوگرم اورانیوم معادل سوختن چند بشکه ی نفت است ؟

الف) ۱۰۰۰ ☐ ب) ۱۲۰۰ ☐ ج) ۱۲۰۰۰ ☐ د) ۱۲۰ ☐

۷) آیه ی " **و امرهم شوری بینهم** " به اهمیت کدام موضوع اشاره دارد ؟

الف) دوست یابی ☐ ب) حفظ دوستی ☐ ج) تصمیم گیری به موقع ☐ د) مشورت کردن درامر تصمیم گیری ☐

۸) کدام یک جزو عوامل طبیعی موثر بر کشاورزی است ؟

الف) نیروی کار ☐ ب) ابزار و وسایل ☐ ج) آب و هوا ☐ د) سرمایه ☐

۹) بیشترین منابع گازی ایران از ناحیه ی شمال شرقی مربوط به کدام شهر است ؟

الف) خانگیران سرخس در خراسان رضوی ☐ ب) نیشابور در خراسان رضوی ☐

ج) بجنورد در خراسان جنوبی ☐ د) عسلو یه در بوشهر ☐

۱۰) بیشترین منابع نفتی ایران در کدام منطقه قرار دارد ؟

الف) جنوب شرقی و شرق ☐ ب)جنوب شرقی و غرب ☐

ج) غرب و جنوب غربی ☐ د) جنوب شرقی و شمال غربی ☐

ج

د عبارتهای سمت راست را به کلمات مرتبط سمت چپ وصل کنید .

* انرژی های که تمام نمی شوند و همواره می توان از آنها استفاده کرد
* بیشتر منابع نفتی ایران در این قسمت از کشور قرار دارد
* بیش از نیمی از برنج کشورمان در این قسمت از کشور کشت می‌شود

- شمال
- جنوب و جنوب غرب
- تجدید پذیر
- تجدید ناپذیر

ه جاهای خالی را کامل کنید .

۱) وقتی که شخصی از ما چیز نادرستی می خواهد باید ..... و ..... اما مودبانه به او " نه " بگوییم .

۲) دوستی های افراطی ..... افراد را سلب می کنند .

۳) از دید گاه پیامبر اسلام (ص) بد ترین مردم کسانی هستند که میان مردم ..... می کنند و بین دوستان ..... می اندازند .

۴) مشورت کردن یعنی استفاده از ..... و ..... دیگران .

۵) هلو جزو محصولات ..... و هسته دار است ، اما خرما جزو محصولات مناطق ..... است .

۶) دو فعالیت مهم کشاورزی شامل ..... و ..... هستند.

۷) بیشترین انرژی موردنیاز ما از سوخت های ..... تامین می شود .

۸) اولین چاه نفت در شهر ..... استان ..... حفر شد .

۹) میدان نفتی ..... و گاز ..... در خلیج فارس واقع هستند .

ی پاسخ کامل دهید .

۱) مزایای کشت گلخانه را بنویسید ؟ (۳ مورد)

۲) انواع عوامل موثر در کشاورزی را بنویسد ؟ www.mamplus.com

۳) داشتن حد ومرز در روابط دوستانه را توضیح دهید ؟

۴) برچسب انرژی چند رنگ دارد و کاربرد این برچسب درچیست ؟

۵) دو نکته برای استفاده ی بهتر از سوخت های فسیلی را بنویسید ؟

۶) سه نکته ای را که باید موقع تصمیم گیری به آنها توجه کنیم ، بنویسید ؟

۷) چگونگی تشکیل سوخت های فسیلی را به صورت مفصل توضیح دهید ؟

۸) درباره ی نحوه ی توزیع انواع محصولات کشاورزی تا رسیدن به دست مشتری توضیح دهید ؟

موفق باشید

نام و نام خانوادگی:	ارزشیابی ماهانه آبان‌ماه میان ترم اول درس (۱ تا ۸)	22	نام درس: مطالعات اجتماعی پایه: ششم مدت: ۴۵ دقیقه شیوه‌ی اجرا: کلاسی، انفرادی
کلاس:			
نوع آزمون: مداد کاغذی			

ردیف	عزیزم با ذکر صلوات بر محمد و آل محمد (ص) شروع کن	نتیجه
	الف) جمله‌های درست یا نادرست را با علامت (✓) مشخص کنید.	
۱	در کشور ایران به دلیل کم‌آبی، تنها کشت گلخانه‌ای انجام می‌شود. درست ☐ نادرست ☐	خیلی خوب خوب قابل قبول نیاز به تلاش
۲	برای پرهیز از اسراف باید به اندازه‌ی نیازمان خرید کنیم. درست ☐ نادرست ☐	
۳	زمین‌های پرشیب و سنگلاخ برای کشاورزی مناسب هستند. درست ☐ نادرست ☐	
۴	تصمیم‌گیری در زمان عصبانیت اشتباه است. درست ☐ نادرست ☐	
	ب) جمله‌های ستون راست را به گزینه‌های مناسب در ستون چپ وصل کنید.	
۱	محصول جالیزی ● پسته	خیلی خوب خوب قابل قبول نیاز به تلاش
۲	محصول شالیزار ● قارچ خوراکی	
۳	محصول گلخانه‌ای ● هندوانه	
۴	محصول باغی ● برنج	
	● نخود	
	ج) پاسخ‌های صحیح را با علامت (✓) مشخص کنید. www.mamplus.com	
۱	کدام‌یک جزء عوامل طبیعی مؤثر بر کشاورزی است؟ الف) نیروی کار ☐ ب) ابزار و وسایل ☐ ج) آب و هوا ☐ د) سرمایه ☐	خیلی خوب خوب قابل قبول نیاز به تلاش
۲	بیشترین منابع گازی ایران در ناحیه‌ی شمال شرقی مربوط به کدام منطقه است؟ الف) استان خوزستان ☐ ب) عسلویه و کنگان در استان بوشهر ☐ ج) سرخون در استان هرمزگان ☐ د) خانگیران سرخس در خراسان رضوی ☐	
۳	انرژی هسته‌ای از شکستن هسته‌ی چه عنصری به وجود می‌آید؟ الف) طلا ☐ ب) آلومینیوم ☐ ج) اورانیوم ☐ د) آهن ☐	
۴	اولین مرحله هنگام تصمیم‌گیری کدام گزینه است؟ الف) خوب فکر کردن ☐ ب) جمع‌آوری اطلاعات ☐ ج) انتخاب بهترین راه ☐ د) پیش‌بینی نتیجه ☐	

	د) جاهای خالی را با کلمات مناسب پر کنید.	
۱	اولین چاه نفت در شهر ..... در استان ..... حفر شد.	خیلی خوب خوب قابل قبول نیاز به تلاش
۲	بیشترین منابع نفت ایران در قسمت ..... و ..... کشور قرار دارد.	
۳	موقع خریدن لوازم خانگی مثل یخچال و ماشین لباسشویی باید به ..... توجه کنیم.	
۴	گندم از محصولات دسته‌ی ..... و نخود از محصولات دسته‌ی ..... هستند که تقریباً در همه‌ی استان‌های کشور کشت می‌شوند.	
	هـ) به پرسش‌های زیر پاسخ کوتاه بدهید.	
۱	سه گروه عمده‌ی انرژی را نام ببرید و بگویید بیشترین انرژی مورد نیاز ما از کدام گروه به دست می‌آید؟	خیلی خوب خوب قابل قبول نیاز به تلاش
۲	دو فعالیت مهم کشاورزی را نام ببرید؟ 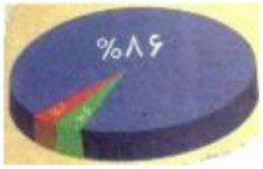	
۳	سه مرحله عمده در کار کشاورزی را بنویسید؟	
۴	سه نمونه از انواع انرژی‌های نو را نام ببرید؟	
	و) به پرسش‌های زیر پاسخ کامل بدهید. www.mamplus.com	
۱	مزایای کشت گلخانه‌ای را توضیح دهید؟ 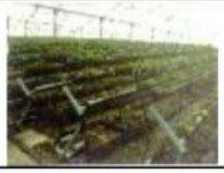	خیلی خوب خوب قابل قبول نیاز به تلاش
۲	حد و مرز در دوستی را توضیح دهید؟	خیلی خوب خوب قابل قبول نیاز به تلاش
۳	تصمیم‌گیری را با ذکر یک مثال توضیح دهید؟ 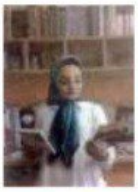	خیلی خوب خوب قابل قبول نیاز به تلاش

نظر کیفی معلم: خیلی خوب ☐ خوب ☐ قابل قبول ☐ نیاز به تلاش بیشتر ☐

نظر توصیفی معلم:

گزارش پیشرفت تحصیلی نسبت به ماه قبل		
پیشرفت	افت	بدون تغییر

نظر ولی: (والدسنجی)

15-

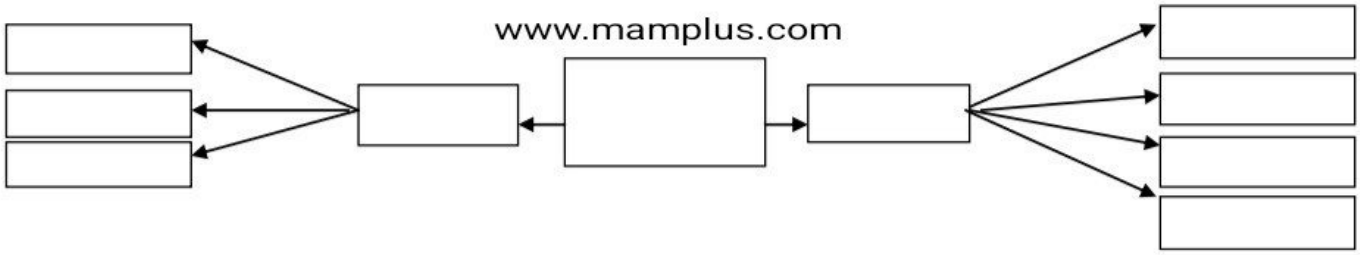

نمودار زیر را کامل کنید

16-برای حفظ محیط زیست استفاده از برق حرارتی بهتر است یا برق آبی ؟چرا؟

17-چه نکاتی را برای درست مصرف کردن سوخت های فسیلی باید رعایت کرد ؟

18-بیشتر منابع نفتی ایران در کدام نواحی و در کدام استان ها ذخیره شده است؟

19-انرژی نو با سوخت های فسیلی را مقایسه کنید .

بسم الله الرحمن الرحیم

نام و نام خانوادگی :

دبستان :

مطالعات اجتماعی

ارزیابی مداد-کاغذی

زمان ارزشیابی دهه اول آذرماه

منتخبی از درس ۲ تا ۸

-خرما و پسته در کدام استان تولید و صادر میشود ؟ ۱) خوزستان ۲) مازندران ۳) خراسان ۴) کرمان

-کدام گزینه ، محل تولید گاز کشور ، در استان هرمزگان است ؟ ۱) سرخون ۲) آغاجاری ۳) کنگان ۴) مارون

-کدام نوع انرژی ، آلودگی محیط زیست ندارد؟ ۱) فسیلی (نفت و گاز) ۲) تجدید پذیرها ۳) هسته ای ۴) تجدید پذیرها-هسته ای

- در برچسب انرژی ، هر چه فلش به رنگ -----نزدیک تر باشد ،کارایی وسیله برقی بهتر است؟

۱) زرد ۲) نارنجی ۳) سبز ۴) قرمز

www.mamplus.com

تکمیل کنید

- به دوست و فادار باشیم و در غیاب دوستمان هم ا
- کاری نکنیم که دوستان ما به خاطر خواسته‌های ما
- اگر خطایی از دوستمان دیدیم، بلکه با رفتار محبّت‌آمیز و در خلوت به او
- اگر دوستمان کار اشتباهی انجام داده است و عذر می‌خواهد،
- با یکدیگر و بیش از حد شوخی نکنیم.
- در مسائل و مشکلات با هم احساس د داشته باشیم و به هم کمک کنیم.

تصمیمات مهم در ، ، و آینده‌ی ما اثر می‌گذارند.

پاسخ دهید

درباره‌ی تصمیماتی که طیّ یک هفته گرفته‌اید، فکر کنید. کدام یک از آنها درست و کدام یک نادرست بوده‌اند؟ چرا؟

چه عواملی در کشاورزی مؤثّرند؟ ۱ـ ۲ـ

پاسخ دهید

اگر قرار باشد کشاورزی کنید، دوست دارید چه محصولی بکارید؟ چرا؟

به زغال‌سنگ، نفت و گاز و مشتقات آنها نظیر گازوئیل و بنزین، [ ] می‌گویند.

* هر بشکه نفت معادل [ ] لیتر است.

بیشتر منابع نفتی کشور در غرب در [ ] و در جنوب غربی در [ ] و [ ] ذخیره شده است.

کامل کنید

- زمانی که بخاری روشن است، [ ]
- اگر شومینه (هیمه‌سوز*) داریم، بهتر است آن را [ ] شومینه هم [ ] زیادی مصرف می‌کند و هم موجب [ ] می‌شود.
- زمانی که هوا سرد است، به جای اینکه [ ] را زیاد کنیم و یک پیراهن بپوشیم، لباس‌های گرم‌تر بپوشیم و درجه‌ی بخاری را کم کنیم (اگر هر یک از ما دمای خانه را فقط چند درجه سانتی‌گراد کمتر کنیم، روزانه در مصرف مقدار زیادی [ ] صرفه‌جویی کرده‌ایم).

- به ساعت ۷ تا ۱۱ شب، [ ] یا [ ] می‌گویند.

www.mamplus.com

جدول توصیف عملکرد

سطح عملکرد / ملاک و شواهد	تسلط کامل	تسلط خوب	تسلط متوسط	تسلط کم	تسلط خیلی کم
1 - به سوالا چهار گزینه ای پاسخ داده					
۲-درباره دوست مناسب و اثرگذاری تمیمات مهم مطالب زیادی آموخته					
۳- تصمیمات درست و نادرست را میفهمد					
۴-درباره کشاورزی مطالبی فرا گرفته					
۵- سوخت ها را میشناسد ومیداند منابع آنها کجا است					
۶- نحوه استفاده ا و زمان مناسب از انرژی را میداند					

بازخورد کتبی:

جدول خود سنجی

۱-ازنوشته های خود راضی هستم؟ چرا؟

۲-به نظر معلم و خودم در این درس چه چیزهایی را بیشتر یاد گرفتم؟

به نظر معلم و خودم برای یادگیری چه چیزهایی باید بیشتر تلاش کنم؟

برای اینکه بیشتر یاد بگیرم چه کارهایی باید انجام دهم؟

از این آزمون و نوشته های خودم چه چیز جدیدی یاد گرفتم؟

اداره آموزش و پرورش شهرستان میبد			24 آموزشگاه علمی آموزشی بی‌سِت		
نام	نام خانوادگی	آموزگار	پایه/کلاس	طراح	زمان
		محمد رضا طیبی	ششم	حجت دهقانی کلاس ششم	هرقدر دلت خواست

ردیف	آزمونک درس.....۶و۷... از کتاب ...مطالعات اجتما....	امتیاز
صحیح - غلط	➢ سوال (۱) چیدن علف های هرز مربوط به مرحله ی داشت وکاشت است . ( ) ➢ سوال (۲) بخش وسیعی از کشور ما مرطوب ونیمه مرطوب است . ( ) ➢ سوال (۳) درخت پرتقال بعد از کاشت دانه نهال روییده حداکثر بعداز ۶ماه محصول می دهد .( ) ➢ سوال (۴) برنج و گندم هردو به ۲شکل پاییزه وبهاره کشت میشود .( )	وضعیت(بازخورد کلی آموزگار):
چهار گزینه ای	* چرا ایران میوه های خوش عطر. خوش بو . وخوشمزه دارد؟ الف) نیمه سرداست ب) سرداست ج) آفتاب کم د) آفتابی * کدام گزینه به روش زراعت کشت نمی شود الف) هویج . پرتقال ب) توت . شاتوت ج) زردچوبه. زعفران د)انگور. انجیر * خانگیران سرخس در کدام استان قرار دارد؟ الف) استان یزد ب) استان بوشهر ج) استان خراسان رضوی د) استان قم	
جای خالی	✓ سوال.۱. به زغال سنگ ، نفت وگاز ومشتقات آن ها نظیر گازوییل وبنزین..... می گویند ✓ سوال.۲.بعد از ..... نفت خام تغییراتی روی آن صورت می گیرد ✓ سوال.۳. انرژی باد.....هارا به حرکت درمی آورد وانرژی الکتریکی تولید می شود	
تشریحی	الف) گروه های عمده ی انرژی به چند دسته تقسیم میشود آنهارا نام ببرید؟ ب) چرا مصرف برق آبی در ایران کم تر از الکتریکی است؟ ج) برق به چند صورت تولید می شود ؟ نام ببرید د) سه شهر راکه در آن نفت استخراج می شود را بنویسید هـ) ازبین برق آبی و الکتریکی کدام یک بیشترین مصرف برای مردم رادارد؟	

آینده در دستان توست سعی کن و به بهترین شکل آن را بساز.	امضا آموزگار:	امضا یکی از والدین:

www.mamplus.com

به نام خدای مهربان

اداره آموزش و پرورش منطقه یک تهران

کلاس: ششم / .....

25

دبستان پسرانه غیردولتی رشد ۱

نام و نام خانوادگی: .....

مطالعات اجتماعی (درس ۵ - ۶ - ۷ - ۸)

ردیف	شرح سوال
۱	مراحل مختلف کشاورزی ← [ ] [داشت] [ ]
۲	عوامل طبیعی کشاورزی ← [ ] [آب و هوا] [ ]
۳	دو فعالیت مهم کشاورزی ← [ ] [ ] [ ]
۴	سه گروه عمده انرژی ← [ ] [ ] [انرژی هسته ای]
۵	از شکافتن هسته ی اتم های بعضی عناصر مثل اورانیوم به دست می آید. انرژی .....
۶	سوخت های فسیلی مهم ترین منابع مصرف انرژی در دنیای امروز هستند. به این منابع ،تجدید ..... می گویند.

www.mamplus.com

نام ونام خانوادگی :	آموزش وپرورش شهرستان	مدت آزمون:
شماره :	آموزشگاه	تاریخ :
نام پدر :	آزمون اجتماعی پایه ششم (۸-۵)	تعداد صفحات : ۲

26

الف: پاسخ صحیح را مشخص کنید. www.mamplus.com

۱-در برچسب انرژی فلش به کدام رنگ نزدیکتر باشد ،آن وسیله بهتر است ؟

الف : سبز ○ ب: قرمز ○ ج: زرد ○ د : نارنجی ○

۲- یک فایده ی کشت گلخانه ای نسبت به سایر کشت ها چیست ؟

الف : کم هزینه بودن ○ ب: صرفه جویی در مصرف آب ○ ج: کشت هر نوع محصول ○ د : تنظیم نور وگرما ○

۳- ما ایرانی ها می خواهیم به انرژی هسته ای دست پیدا کنیم به این دلیل که .....

الف : معادن آن تمام نمی شود ○ ب : قابل تجدید است ○ ج: آلودگی ندارد ○ د: انرژی زیادی تولید می کند ○

۴- اولین چاه نفت ایران در کدام شهر حفر شد ؟

الف : کاشان ○ ب: مسجد سلیمان ○ ج: یزد ○ د : بوشهر ○

۵-اگر خواستید به هم کلاسی های خود توصیه کنید از کشاورزان ایرانی حمایت کنند ، چگونه این کار را انجام دهند ؟

الف : با کمک در برداشت محصول ○ ب: با خرید ومصرف محصولات کشاورزی ایرانی ○

ج: یاری کردن در آبیاری وشخم زدن زمین ○ د: چیدن علف های هرز و سم پاشی ○

۶-کدام محصولات گرمسیری به دلیل مرغوب بودن ، به خارج از کشور صادر می شوند ؟

الف :برنج و جو ○ ب: خرما وپسته ○ ج: گندم وجو ○ د: خیارو برنج ○

ب) صحیح یا غلط بودن عبارات زیر را مشخص کنید.

	صحیح	غلط
۷- کشور ایران جزء کشورهای پرباران جهان است .	○	○
۸- همه ی کشورها در تلاشند تا سوخت های فسیلی را جایگزین انرژی های نو کنند .	○	○
۹- گندم را می توان در هر شرایط آب وهوایی کشت کرد .	○	○
۱۰- ۹۴ درصد انرژی الکتریکی از برق حرارتی به دست می آید .	○	○

ج) جاهای خالی را باکلمات مناسب کامل کنید.

۱۱ - به کشت و پرورش درختانی که بعد از گذشت ، یک یا چند سال محصول می دهند ..... می گویند.

۱۲- نفت خام پس از استخراج از طریق لوله به ..... منتقل می شود.

۱۳- بعد از غلات مهم ترین منبع غذایی ..... و محصولات جالیزی هستند.

۱۴- انرژی هسته ای از شکافتن هسته ی اتم های بعضی عناصر مانند ..... پدید می آید.

۱۵- منابع گاز خانگیران سرخس در استان ..... قرار دارد.

ت) موارد مرتبط را به یکدیگر وصل کنید .(یک مورد اضافه است)

۱۶- کشت گیاهانی که حداکثر یک سال بعد محصول می دهند .	انرژی های نو
۱۷- برقی که با بستن سد بر رودهای پر آب و استفاده از فشار آب تولید می شود.	سوخت های فسیلی
۱۸- به زغال سنگ ،نفت و گاز و مشتقات آنها گفته می شود.	آبی
۱۹- یکی از شکل های کشت گیاه گندم می باشد .	زراعت
	پاییزه

د) به سؤالات زیر پاسخ دهید . www.mamplus.com

۲۰- عوامل انسانی مؤثردر کشاورزی را نام ببرید ؟

۲۱- از انرژی خورشیدی می توان در چه مواردی استفاده نمود ؟

۲۲- مهم ترین میدان های نفتی جنوب وغرب کشور کدامند؟

۲۳- چه تفاوتی بین انرژی های نو وسوخت های فسیلی از نظرآلودگی هوا ، وجود دارد ؟

۲۴- در ساعات پیک یا اوج بار ، چگونه می توانیم در مصرف برق صرفه جویی کنیم ؟

..... ، ..... ، .....

۲۵- آب مورد نیاز کشاورزی چگونه تأمین می شود ؟

۲۶- نفت چگونه تشکیل می شود ؟

۲۷- چه زمین های برای کشاورزی مناسب نیستند ؟

موفق وسرفراز باشید

آموزگار پایه ششم خ جنامی

باسمه تعالی

آموزشگاه شهدای فتح المبین

نام ونام خانوادگی:.....

آزمون مطالعات اجتماعی پایۀششم ابتدایی درس ۱ تا ۹

27

نام پدر ..... تاریخ / /

۱	- این سخن از کیست؟((بدترین افرادکسانی هستند که در میان مردم سخن چینی می کنند.و بین دوستان جدایی می اندازند)) الف) امام صادق(ع) ☐ ب)امام حسن(ع) ☐ ج) امام علی (ع) ☐ د) پیامبراکرم(ص) ☐	۱ نمره
۲	- کدام یک از محصولات سردسیری کشورمان به صورت خشکبار به خارج ازکشورصادر می شود؟ الف) خرما ☐ ب)گوجه ☐ ج) پسته ☐ د) برنج ☐	۱ نمره
۳	- بیش ترمنابع نفتی ایران در کجا قرار دارد؟ الف) جنوب ☐ ب) جنوب غربی ☐ ج) غرب وجنوب غربی ☐ د) غرب ☐	۱ نمره
۴	- کدام استان در کشورمان دارای معادن اورانیوم است؟ الف) یزد ☐ ب) اصفهان ☐ ج) خوزستان ☐ د) بوشهر ☐	۱ نمره
۵	- مهم ترین منابع مصرف انرژی در دنیای امروزی کدام گزینه است؟ www.mamplus.com الف)برق ☐ ب)انرژی هسته ای ☐ ج)انرژی خورشیدی ☐ د) سوخت های فسیلی ☐	۱ نمره
۶	- هر کلمه را به عبارت مربوط به خود وصل کن. در پزشکی شهرت جهانی دارد• • جابربن حیان ده ها کتاب در شیمی نوشته وشهرت جهانی دارد شود• • ابوعلی سینا از بزرگترین ریاضی دان های ایران دردوره اسلامی است• • ابوریحان بیرونی ستاره شناس بزرگی بود که فیلسوف وریاضی دان نیز بود• • خوارزمی	۱ نمره
۷	ـ صحیح بودن یاغلط بودن جملات را مشخص کن. الف) برنج برای رشد به آب و هوای سرد نیاز دارد. صحیح ☐ غلط ☐ ب) کشور ما جزء کشور های کم باران جهان است. صحیح ☐ غلط ☐ ج)حبوبات مهم ترین منبع غذایی مردم هستند. صحیح ☐ غلط ☐ د) اولین چاه نفت ایران در آبادان حفر شد وبه نفت رسید. صحیح ☐ غلط ☐	۱ نمره
۸	مسلمانان ..... اختراع کردند که در مسیررودخانه نصب می شدوازآن برای ..... و ..... استفاده می کردند.	۱ نمره
۹	ـ وابستگی زیاد از حد به دوست ..... افراد را به هم می زندپس بایدازدوستی های ..... پرهیز کرد.	۱ نمره
۱۰	- تصمیم گیری یعنی ..... واستفاده کردن ازفکروتجربه ی دیگران درتصمیم گیری ..... نام دارد.	۱ نمره

۱۱	- سه مرحله ی عمده ی کشاورزی ..... ، ..... و ..... نام دارد.	۰/۷۵ نمره
۱۲	ـ ..... و ..... خوراک روزانه و غذای اصلی مردم کشور ما است.	۱ نمره
۱۳	- داشتن دوستان خوب چه مزایا و فوایدی دارد؟(۲مورد)	۱ نمره
۱۴	- حفظ دوستی یعنی چه؟ ..... www.mamplus.com	۱ نمره
۱۵	- مراحل تصمیم گیری را نام ببرید؟	۱/۵ نمره
۱۶	ـ عوامل انسانی موثردر کشاورزی را نام ببرید؟	۱ نمره
۱۷	- زراعت یعنی چه؟(با ذکر مثال).....	۱ نمره
۱۸	- سه منبع گازی مهم ایران را نام ببرید.....	۰/۷۵ نمره
۱۹	- بزرگ ترین تجارت در جهان امروزی چه نام دارد؟.....	۱ نمره
۲۰	ـ انرژی های نو را با ذکر مثال تعریف کنید.	۱ نمره

موفقیت شما آرزوی قلبی ماست

ابراهیمی

❋به پدر ومادر خودنیکی کنید❋

بسمه تعالی — آزمون مدادکاغذی اجتماعی درس ۷و۸ ششم ۲دبستان فروغی - پیرنیاکان

۱ گزینه ی درست راباعلامت × مشخص کنید.

۱) بیش ترین انرژی موردنیازماازکدام گروه به دست می آید؟

الف) انرژی باد ○ ب) انرژی هسته ای ○ ج) سوخت های فسیلی ○ د) انرژی آب ○

۲) اولین چاه نفت درکجاحفرشد؟

الف) ارومیه ○ ب) مسجدسلیمان ○ ج) قم ○ د)عسلویه ○

۳)ازسوختن یک کیلوگرم اورانیوم معادل سوختن چندبشکه نفت انرژی تولیدمی کند؟

الف) ۱۲۰ بشکه ○ ب) ۱۲۰۰ بشکه ○ ج)۱۲بشکه ○ د)۱۲۰۰۰بشکه ○

۴)برچسب انرژی چندرنگ دارد؟

الف)هفت ○ ب)پنج ○ ج) شش ○ د)سه ○

۲ درجاهای خالی عددیاکلمه ی مناسب بنویسید. www.mamplus.com

الف)هربشکه نفت معادل ..... لیتراست.

ب) بیش ترین منابع نفتی کشوردر.....دراستان .....ودرجنوب غربی دراستان .....

و..... ذخیره شده است.

ج) انرژی خورشید وانرژی بادجزء انرژی های ..... هستند.

د) به ساعت ۷تا۱۱ساعت ..... یا..... می گویند.

۳ صحیح یاغلط بودن جملات داده شده رامشخص کنید.

الف) کشورماازبزرگترین دارندگان منابع نفت وگازدرجهان است. ص ○ غ ○

ب) بیشترین برق مصرفی ماازسوزاندن اورانیوم به دست می آید. ص ○ غ ○

ج) انرژی نومحیط زیست راآلوده نمی کنند. ص ○ غ ○

د) نیروگاه اتمی درتبریزساخته شده است. ص ○ غ ○

۴ الف) سوخت های فسیلی چیست؟

ب)منابع گازایران درکدام استانهاقراردارد؟

ج)انرژی هسته ای چیست؟

د) ازنکاتی که درمصرف سوخت های فسیلی بایدتوجه کنیم،دومورد بیان کنید.

بسمه تعالی

آزمون مداد- کاغذی مطالعات اجتماعی (فصل ایران و منابع انرژی)

پایه ی ششم ، آموزشگاه

معلم خوانساری(مهدوی)ir

29

نام و نام خانوادگی: نام پدر: تاریخ: / /

الف از بین گزینه های داده شده ، گزینه ی صحیح را انتخاب کنید. خ خ

۱- کدام یک سوخت فسیلی نیست؟

الف) زغال سنگ ب) برق ج)نفت د)گاز

۲- کدام انرژی قابل تجدید نیست؟

الف) آب ب)نفت ج)باد د)خورشید

۳- اولین چاه نفت در کدام شهر حفر شد؟ خ

الف) اهواز ب)مسجد سلیمان ج) بوشهر د)بندر عباس

۴- کدام انرژی از شکافتن هسته اتم اورانیوم به دست می آید؟

الف)هسته ای ب)فسیلی ج) تجدید پذیر د)هر سه مورد

۵- کدام یک ساعت پیک است؟ www.mamplus.com ق ق

الف) ۷ تا ۱۱ شب ب)۷ تا ۱۱ صبح ج)۸ تا ۱۰ صبح د) ۱۲ تا ۲ ظهر

۶- در حال حاضر بیشترین انرژی مورد نیاز انسان از چه منابعی تامین می شود؟

الف) انرژی هسته ای ب)سوخت های فسیلی ج)انرژی های نو د)انرژی های قابل تجدید

۷- زباله های کدام نوع منبع انرژی برای محیط زیست خطرناک تر است؟ ن ت

الف)سوخت های فسیلی ب)خورشید ج)انرژی هسته ای د)آب و باد

۸- از کدام یک می توان انرژی الکتریکی به دست آورد؟

الف) سوخت فسیلی ب)انرژی هسته ای ج) باد د) هر سه مورد

ب جواب درست را انتخاب کنید. خ خ

۱- مقدار کمی از آن انرژی بسیار زیادی تولید می کند. خ

- انرژی نو - انرژی هسته ای ق ق

۲- استان.....دارای منابع اورانیوم است. ن ت

- اصفهان - یزد

۳- خانگیران سرخس از منابع گازی ایران، در استان.....قرار دارد.

- فارس - خراسان رضوی

۴- به زغال سنگ ، نفت و مشتقات آن می گویند.

- سوخت های فسیلی - سوخت های نو

پ	به سوالات زیر با دقت پاسخ دهید.	خ خ
	۱- نفت چگونه تشکیل می شود؟	خ ق ق ن ت
	۲- منابع نفتی ایران در مناطق زیر، در کدام استان ها واقع شده است؟ - غرب: استان..... - جنوب غربی: استان ..... و	خ خ خ ق ق ن ت
	۳- نام سه میدان نفتی در ایران را بنویسید. www.mamplus.com	خ خ خ ق ق ن ت
	۴- منابع گازی ایران در مناطق داده شده ، در کدام استان ها و شهر ها واقع شده است؟ - جنوب: استان..... ، منابع گاز عسلویه و کنگان در استان.....و سرخون در استان..... - شمال شرق: خانگیران سرخس در استان	خ خ خ ق ق ن ت
	۵- انرژی هسته ای و سوخت های فسیلی را از نظر میزان تولید انرژی با یکدیگر مقایسه کنید.	خ خ خ ق ق ن ت
	۶- برای صرفه جویی در مصرف سوخت های فسیلی چه کارهایی می توانیم انجام دهیم؟(۳ مورد)	خ خ خ ق ق ن ت
	۷- برای صرفه جویی در مصرف برق چه راه کارهایی پیشنهاد می کنید؟(۳ مورد)	خ خ خ ق ق ن ت

	ملاک ها	خیلی خوب	خوب	قابل قبول	نیازمند تلاش بیشتر
ملاک ارزیابی	با انواع منابع انرژی آشنایی پیدا کرده است.				
	به درستی می تواند منابع و میدان های نفتی مهم ایران در مناطق مختلف کشور را نام ببرد.				
	می تواند منابع گازی مهم ایران را نام ببرد.				
	با چگونگی تشکیل نفت آشنایی پیدا کرده است.				
	انرژی هسته ای را به درستی با سوخت های فسیلی مقایسه می کند.				
	راهکارهای مفیدی را جهت صرفه جویی در مصرف سوخت های فسیلی و برق ارائه می دهد.				

هوالعلیم

کلاس : ششم

دبستان غیردولتی بحرالعلوم

30

« مطالعات اجتماعی » « درس ۶ تا ۹ »

گزینه های صحیح را با علامت × مشخص کنید.

۱ – کدام استان تولید کننده ی برنج نیست؟

۱) یزد ۲) فارس

۳) خوزستان ۴) اصفهان

۲ – کدام یک از انرژی ها قابل تجدید هستند؟

www.mamplus.com

۱) انرژی گاز ۲) انرژی هسته ای

۳) انرژی خورشیدی ۴) انرژی نفت و گازوئیل

۳– معروف ترین نیروگاه بادی ایران در کجا قرار دارد؟

۱) منجیل ۲) دهلران

۳) یزد ۴) شیراز

۴– مسلمانان تحت تأثیر کدام مورد پیشرفت کردند؟

۱) آموزه های دینی و اخلاقی اسلامی ۲) اخلاق و قرآن

۳) حضور اندیشمندان ایرانی ۴) قرآن و تعالیم دینی اسلام

– جاهای خالی را با کلمات مناسب پر کنید.

۵– بخشی از میوه های سردسیری و هسته دار به صورت به خارج از کشور صادر می شود.

۶– به زغال سنگ ، نفت ، گاز و مشتقات آن ها نظیر گازوئیل و بنزین می گویند.

۷– انرژی هسته ای از شکافتن هسته ی اتم های بعضی عناصر مثل پدید می آید.

۸– دین اسلام از سرزمین طلوع کرد.

– به سوالات زیر پاسخ کامل دهید. www.mamplus.com

۹ – محصولات کشاورزی صادراتی ایران را نام ببرید؟

۱۰ – سه گروه عمده ی انرژی را نام ببرید و بگویید بیشترین انرژی مورد نیاز ما از کدام گروه به دست می آید؟

۱۱ – از انرژی باد در چه جاهایی و برای چه منظوری استفاده می شود؟

۱۲ – چرا در دوره ی اسلامی به دانشمندان حکیم می گفتند؟

بسمه تعالی

31

آزمون مطالعات اجتماعی درس ۱ تا ۸

پایه‌ی ششم دبستان

نام و نام خانوادگی:

تاریخ: / /

شماره‌ی دانش‌آموز :

www.mamplus.com

◈ **پاسخ صحیح را با علامت (✓) مشخص کنید.**

۱- اولین مرحله در تصمیم گیری کدام است؟

☐ الف) نتیجه‌ی تصمیم را پیش بینی کنیم. ☐ ب) خوب فکر کنیم.

☐ ج) راه حل‌ها را بررسی کنیم. ☐ د) زود نتیجه بگیریم.

۲- پیشوایان بزرگ دینی به ما توصیه می‌کنند: «از دوستی با افراد ..... ، ..... و ..... خودداری کنید.»

☐ الف) دروغگو - بخیل - سخن‌چین ☐ ب) حسود - نادان - دروغگو

☐ ج) سخن‌چین - عاقل - دانا ☐ د) نادان - بخیل - حسود

۳- در کدام‌یک از استان‌های زیر، برنج کشت نمی‌شود؟

☐ الف) فارس ☐ ب) همدان ☐ ج) خوزستان ☐ د) سیستان و بلوچستان

۴- کدام‌یک از محصولات زیر سردسیری و هسته‌دار است؟

☐ الف) خرما ☐ ب) پسته ☐ ج) هلو ☐ د) پرتقال

۵- در کدام‌یک از گزینه‌های زیر، هم منابع نفت و هم منابع گاز وجود دارد؟

☐ الف) خوزستان - کرمانشاه ☐ ب) خراسان رضوی - بوشهر

☐ ج) خراسان رضوی - ایلام ☐ د) خراسان رضوی - هرمزگان

۶- کدام انرژی قابل تجدید نیست؟

☐ الف) باد ☐ ب)آب ☐ ج) هسته‌ای ☐ د) خورشید

۷- بخش عمده‌ای از نفت ایران، به کجا صادر می‌شود؟

☐ الف) کشورهای خارجی ☐ ب)آمریکا ☐ ج) چین وژاپن ☐ د)کشورهای همسایه‌ی ایران

۸- نیروگاه اتمی ایران در کدام شهر واقع است؟

☐ الف) بوشهر ☐ ب) ماهشهر ☐ ج) یزد ☐ د) کرمان

به نام خدا

32

نام: امتحان مطالعات اجتماعی درس ۱تا۱۰ تاریخ:

نام خانوادگی: مدت:۵۰دقیقه

کلاس : آموزگار:

الف)درستی یا نادرستی عبارت های زیر را مشخص کنید.

۱-دوستی با افراد دارای حد ومرز مشخصی است.

۲-در آخرین مرحله تصمیم گیری ، خوب فکر می کنیم.

۳-به مرحله ای که از گیاه نگه داری می شود و کارهایی مانند سم پاشی وابیاری انجام می شود ، داشت می گویند.

۴-بیشتر منابع نفتی در جنوب وشمال شرقی قرار دارد.

ب) جاهای خالی را با کلمات مناسب پر کنید.

۵-انسان موجودی ..... است و نمی تواند تنها زندگی کند.

۶-به کشت و پرورش درختانی که بعد از گذشت یک یا چندسال محصول می دهند .....می گویند.

۷-مبدا تاریخ مسلمانان هجرت پیامبر اکرم (ص) از .....به ..... است.

۸- ..... آن دسته از منابع انرژی هستند که تمام نمی شوند و همواره می توان از آن ها استفاده کرد.

۹-زکریای رازی در سال ۲۵۱هجری به دنیا آمده است یعنی .....

ج)پاسخ صحیح را انتخاب کنید . www.mamplus.com

۱۰-کدام تصمیم نتیجه منفی خواهد داشت؟

۱-مرتب کردن اتاق ۲-کمک کردن به دوستان ۳-نخوردن غذاهای زیان اور ۴-بدگویی کردن

۱۱-کدام یک جز عوامل طبیعی موثر بر کشاورزی است؟

۱-نیروی کار ۲-ابزار و وسایل ۳-آب و هوا ۴-سرمایه

۱۲-بیشترین منابع گازی در ایران در ناحیه ی شمال شرقی مربوط به کدام منطقه است؟

۱-استان خوزستان ۲-عسلویه و کنگان در بوشهر ۳-سرخون در هرمزگان ۴-خانگیران سرخس در خراسان

۱۳-برچسب انرژی هفت رنگ دارد.هرچه فلش آن به سمت رنگ ..... نزدیک تر باشد آن وسیله بهتر است.

۱- سبز کم رنگ ۲-قرمز پررنگ ۳-زرد ۴- سبز پررنگ

د) به سوالات زیر پاسخ دهید.

۱۴-رعایت چه رفتار ها و نکاتی باعث حفظ دوستی می شود. (۳مورد)

۱۵-با وجود راه های متفاوت در تصمیم گیری ،چگونه بهترین راه را انتخاب کنیم؟

۱۶-کشت گلخانه ای را توضیح دهید.

۱۷-انرژی هسته ای را تعریف کرده و ویژگی های آن را بنویسید.

۱۸-دو مورد از راه های صرفه جویی در مصرف برق را بنویسید.

۱۹-عصر تاریکی اروپا به چه دوره ای گفته می شود؟

www.mamplus.com

اهداف	بالاتر از سطح انتظار	در سطح انتظار	پایین تر از سطح انتظار	نیاز به فعالیت بیشتر
دوستی وآداب دوستی				
تصمیم گیری عوامل موثر در کشاورزی و محصولات کشاورزی				
طلای سیاه ومنابع انرژی				
پیشرفت های علمی مسلمانان و عوامل گسترش علوم وفنون				
بازخورد توصیفی:				

به نام ایزد توانا
آزمون درس مطالعات اجتماعی
33

ششم ابتدایی

نام و نام خانوادگی :
نام کلاس :

۱- دو مورد از ویژگی های یک دوست خوب را بنویسید. www.mamplus.com

۲- دو مورد از آداب دوستی را نام ببرید.

۳- مراحل تصمیم گیری را نام ببرید.(دو مورد اول)

۴- در موقع تصمیم گیری به چه نکاتی باید توجه کنیم؟(دو مورد)

۵- گیاه گندم به چه شکل هایی کشت می شود؟

۶- دو نمونه از گیاهان جالیزی را نام ببرید.

۷- مهم ترین منابع غذایی بعد از غلات کدامند؟

۸- دو مورد از محصولات باغداری صادراتی در مناطق سردسیری را نام ببرید.

۹- دو مورد از محصولات باغداری صادراتی در مناطق گرمسیری را نام ببرید.

۱۰- دو مورد از سوخت های فسیلی را نام ببرید.

۱۱- دو مورد از مزایای کشت گلخانه ای را بنویسید. www.mamplus.com

۱۲- دو مورد از انرژی های تجدیدپذیر را نام ببرید.

۱۳- به غیراز سوخت های فسیلی از چه انرژی ها یی می توان برق حرارتی تولید کرد؟

۱۴- منابع گاز جنوب ایران در کدام استان ها قرار دارد؟

۱۵- آیا انرژی هسته ای تجدید پذیر است؟ چرا؟

۱۶- نام دو تن از دانشمندان ایرانی که در علم پزشکی شهرت جهانی دارند را بنویسید.

۱۷- مهم ترین علت پیشرفت علمی مسلمانان چه بود؟

۱۸- نظامیه ها در ایران به دستور چه کسی ساخته شد؟ نام دو نظامیه ی معروف را بنویسید.

۱۹- دانشگاه جندی شاپور در کدام شهر و در چه زمانی تأسیس شد؟

۲۰- نام نخستین بیمارستان در ایران و معروف ترین بیمارستان دوره ی اسلامی را بنویسید.

نام و نام خانوادگی :..... آزمون مطالعات فصل پنجم درس های ۹ و ۱۰ دبستان ذلیلی پایه ششم دی

جواب درست را علامت بزنید.

۱-معروف ترین مهندس مسلمان در قرن ششم هجری کدام است ؟

الف) زکریای رازی ☐ ب) جابر بن حیان ☐ پ)خوارزمی ☐ ت)جزری ☐

۲-ابن سینا در کدام دوره و در کدام شهر تحقیق و مطالعه می کرد

الف) سامانیان - بخارا ☐ ب) سامانیان - بلخ ☐ پ)سامانیان - سمرقند ☐ ت)صفویان - بلخ ☐

۳- دو پزشک معروف ایرانی کدام هستند؟

الف) جزری- رازی ☐ ب) ابوعلی سینا- خوارزمی ☐ پ)رازی - اوعلی سینا ☐ ت)رازی - خیام ☐

۴- عصر تاریکی اروپا به چه زمانی گفته می شود؟

الف)عصری که مردم اروپا در جهل و خرافه زندگی می کردند. ☐

ب)عصری که مسلمانان با حسرت به اروپائیان نگاه می کردند. ☐

پ) عصری که مسلمانان بسیاری از آثار علمی اروپائیان را ترجمه کردند. ☐

ت) عصری که اروپائیان به پیشرفت های بزرگ علمی دست یافته بودند. ☐

۵-کدام یک از وزیران ایرانی نظامیه ها را تأسیس کرده بود؟

الف)خواجه نظام الملک ☐ ب)خواجه عبدالله انصاری ☐ پ)خواجه نصیر توسی ☐ ۴)خواجه حافظ شیرازی ☐

جاهای خالی را پر کنید. www.mamplus.com

۶-مسلمانان با ..... موقعیت ستاره ها را مطالعه می کردند.

۷- در دوره ی اسلامی به دانشمندان ..... می گفتند .

۸-از سال یکم تا صدم را قرن ..... می گویند .

۹-مهم ترین علت پیشرفت علمی مسلمانان ، تعالیم ..... بود.

۱۰- مسلمانان فن کاغذ سازی ر ا از ..... آموختند.

۱۱-وصل کنید

فیلسوف و ستاره شناس بزرگ ایرانی ⊙	⊙ جابرن حیان
لقب دانشمندان در دوره ی اسلامی ⊙	⊙ ابوعلی سینا
نویسنده ی کتاب قانون در پزشکی ⊙	⊙ ابوریحان بیرونی
شیمیدان معروف ایرانی ⊙	⊙ حکیم

به سوالات زیر پاسخ کامل دهید.

۱۲-دین اسلام در کدام قاره ها گسترش یافت ؟

۱۳-پیامبر گرامی اسلام (ص) درباره ی کسب علم چه فرمودند ؟

۱۴-چهار نمونه از مراکز علمی جهان اسلام را نام ببرید ؟

۱۵-چه عواملی باعث گسترش علوم و فنون در دوره اسلامی شد؟ www.mampls.com

۱۶-دانشگاه جندی شاپور در کجا و چگونه تاسیس شد ؟

۱۷-

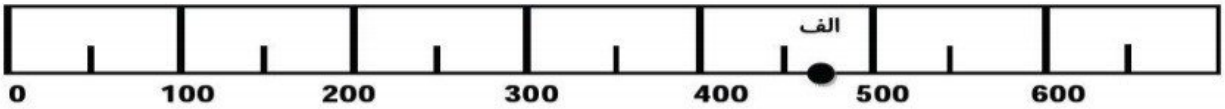

خط زمان چیست؟

۱۵ - این موارد را روی خط زمان با نوشتن عدد مشخص کنید.

الف) نیمه اول قرن دوم هجری ب) نیمه دوم قرن ششم هجری

زمان نقطه ی الف رابنویسید. { }

بازخورد معلم: .....

نام و نام خانوادگی: مطالعات اجتماعی درس ۹ و ۱۰ دبستان مهرامام علی (ع) زمان: ۴۵ دقیقه

جملات درست و نادرست را مشخص کن.	درست	نادرست
قبل از رحلت پیامبر ، مسلمانان اسلام را در خارج از شبه جزیره عربستان گسترش دادند.		
خط زمان نشان می دهد که هر واقعه در چه مکانی اتفاق افتاده است.		
مبدا تاریخ مسلمانان هجرت پیامبر از مکه به مدینه است.		
مسلمانان آثار علمی یونان و ایران را به عربی ترجمه کردند.		
معروف ترین بیمارستان دوره اسلامی بیمارستان جندی شاپور است.		
یکی از وزیران معروف ایرانی به نام عضدالدوله دیلمی، مدرسه نظامیه تأسیس کرده بود.		
دانشگاه جندی شاپور، در اهواز و در دوره‌ی ساسانیان تاسیس شده بود.		

جاهای خالی را با کلمات و عبارات مناسب کامل کن.

الف – دین اسلام از سرزمین..... طلوع کرد.

ب – دین اسلام در قاره های ..... و..... و..... گسترش زیادی یافت.

ج – در دوره اسلامی به دانشمندان..... می گفتند.

د – از سال یکم تا صدم را قرن..... می گویند و از پنجاه و یکم تا صدم را ..... .

ه – مهم ترین علت پیشرفت علمی مسلمانان..... بود.

و- مسلمانان فن..... را از چینی ها آموختند.

ز- دانشگاه های امروز جهان تقلیدی از مدارس.....است.

ح- در گذشته با وسیله ای به نام ....., موقعیت ستارگان را مطالعه می کردند.

گزینه ی صحیح را انتخاب کنید.

۱- کدام یک از دانشمندان زیر به زمان ما نزدیک تر است؟ www.mamplus.com

الف)خیام ب)ابن سینا ج)رازی د)بیرونی

۲ - دو کشور از قاره آفریقا که دین اسلام در آنها بعد از وفات پیامبر (ص) گسترش یافت کدام اند؟

الف) مصر – لیبی ب) اندونزی – فیلیپین ج) اسپانیا – فرانسه د) عراق – عربستان

۳- نظامیه‌های کدام شهر ها معروف بودند؟

الف) اصفهان و شیراز ب)بغداد و ری ج)نیشابور و بغداد د)بغداد و اصفهان

۴- کدام یک از ملت های زیر سهم بسیار بزرگی در گسترش اسلام و پیشرفت های علمی داشتند؟

الف)عربستان ب)ایران ج)اسپانیا د)مصر

به سوالات صفحه بعد پاسخ کامل دهید .

۱- ابن سینا در ۳۷۰ هجری به دنیا آمده است؛ یعنی در نیمه..... قرن ..... و در سال ۴۲۸ هجری از دنیا رفته است ؛ یعنی در نیمه..... قرن ..... .

۲- چگونه سرزمین های اسلامی به کانون علمی جهان تبدیل شدند؟

۳- مراکز علمی جهان اسلام را نام ببرید .

۴- مسلمانان برای انجام چه اموری از ریاضیات و ستاره شناسی کمک می گرفتند؟

۵- تجارت و بازرگانی در دوره‌ی اسلامی از چه راه هایی انجام می گرفت؟

۶- رصدخانه چگونه مکانی بود؟

۷- «عصر تاریکی اروپا» را تعریف کنید.

www.mamplus.com

ملاک	سطوح عملکردی					خودسنجی:
	تسلط کامل	تسلط خوب	متوسط	تسلط کم	خیلی کم	آنچه یاد گرفتم:
در خصوص پیشرفت علوم و فنون در دوره اسلامی مطالب را به خوبی یاد گرفته است.						آنچه یاد نگرفتم:
با خط زمان و نحوه خواندن تاریخ آشنا شده است.						
عوامل گسترش علوم و فنون دردوره اسلامی را می داند.						
با مراکز علمی جهان اسلام آشنا است.						
نظر معلم :						آنچه باید انجام دهم تا بهتر یاد بگیرم:

36

باسمه تعالی

نام و نام خانوادگی: **« ارزشیابی مطالعات اجتماعی ششم دروس ۱ تا ۱۰ »**

الف جملات درست و نادرست را مشخص کنید .

۱) خداوند در سرشت انسان ها میل به محبت کردن و محبت دیدن راقرار داده است این خوددلیلی است که دوستی یک نیاز است. .....

۲) پیش بینی کردن آخرین مرحله از مراحل تصمیم گیری است . .....

۳) کمتر از نیمی از برنج کشور ما در استان های شمالی تولید می گردد. .....

۴) خیام در سال ۵۱۷ وفات یافتند بنابراین وفات ایشان در نیمه ی اول قرن ششم هجری است . .....

ب گزینه ی درست را مشخص کنید .

۱) عوامل متعددی در دوره ی اسلامی باعث شد تا علوم و فنون گسترش یابد کدام مورد جزو این عوامل نیست ؟

الف) نیازهای جدید جوامع مسلمانان ☐ ب) حمایت فرمانروایان از دانشمندان ☐

ج) انتقال دانش اروپائیان به مسلمانان ☐ د) تجارت و بازرگانی ☐

۲) ترجمه آثار علمی چه ملت هایی باعث پیشرفت مسلمانان شد ؟

الف) ایران و یونان ☐ ب) اروپائیان ☐ ج) مصر ویونان ☐ د) اسپانیا و پرتقال ☐

۳) براساس خط زمان کدام واقعه بین زمان حمله ی مغول ها به ایران و زمان وفات ابوعلی سینا اتفاق افتاده است ؟

الف) زندگی زکریای رازی ☐ ب) زندگی خیام ☐ ج) سقوط بنی امیه ☐ د) زندگی ابوریحان بیرونی ☐

۴) عبارت درست کدام است ؟ www.mamplus.com

الف) در وسایلی که می خریم هرچه فلش آن به سمت رنگ سبز پر رنگ(A) نزدیک ترباشد آن وسیله کارایی کمتری دارد ☐

ب) یک کیلوگرم اورانیوم معادل ۱۲۰۰۰ بشکه نفت انرژی تولید می کند بنابراین انرژی هسته ای یک انرژی تجدید پذیر است ☐

ج) انرژی خورشید ، انرژی باد و انرژی آب انرژی های نو هستند که جبران پذ یرند ☐

د) مهم ترین انرژی مصرفی دنیا انرژی هسته ای است که اکثر کشورها به دنبال کسب آن هستند ☐

۵) با توجه به نقشه ی آمده در کتاب کدام منطقه فاقد منابع نفتی است ؟

الف) کرمانشاه ☐ ب) هرمزگان ☐ ج) خوزستان ☐ د) ایلا م ☐

۶ می دانیم که بیشترین برق مصرفی در ایران از نوع برق حرارتی است که از سوختن نفت و گاز پدید می آید به نظر شما بعد از برق حرارتی کدام نوع برق در جایگاه دوم از نظر مصرف در ایران قرار گرفته است ؟

الف)برق اتمی(هسته ای) ☐ ب)برق آبی ☐ ج)برق تولیدازانرژی خورشیدی ☐ د) برق تولید ازانرژی باد ☐

۷) کدام دسته از مواد غذایی زیر تقریبا در تمام استان ها تولید می گردد ؟

الف) حبوبات ، محصولات جالیزی ، خرما ☐ ب) خرما ، برنج ، محصولات جالیزی ☐

ج) غلات ، حبوبات ، محصولات جالیزی ☐ د) غلات ، حبوبات ، برنج ☐

۸) پسته ی ایران یکی از معروف ترین پسته های جهان است که بیشتر آن در استان کرمان تولید می گرددغیر از کرمان درچه استان های دیگری پسته تولیدمی شود.گزینه ای که همگی تولیدکننده ی پسته هستند رامشخص کنید؟

الف) یزد ، خراسان جنوبی ، سمنان ☐ ب) خراسان رضوی ، گیلان ، خوزستان ☐

ج) فارس ، هرمزگان ، گیلان ☐ د) خوزستان ، سمنان ، هرمزگان ☐

ادامه سوالات

۹) کشاورزی سه مرحله ی عمده دارد که نام آن ها کاشت ،داشت ، برداشت است . کدام یک از موارد زیرجزومراحل داشت کشاورزی است ؟

الف) درو کردن گند م☐ ب) از بین بردن علف های هرز ☐ج) پاشیدن بذ ردرزمین شخم زده ☐ د) پخت نان ☐

۱۰) توضیح زیر درباره ی کدام نوع انرژی می باشد . « هزینه ی تحقیقاتو وسایل نصب آن گران است ، آلودگی ندارد و انرژی تولید شده توسط آن بسیار زیاد نیست » ؟

الف) انرژی نفت ☐ ب) انرژی هسته ای ☐ ج) انرژی گاز ☐ د) انرژی باد ☐

ج

جاهای خالی را کامل کنید .

۱) اینکه به دوستانمان چه رفتارهایی داشته باشیم تا دوستی ادامه پیدا کند؟ چه کنیم دوستی ها محکم تر شود را ..... می گویند .

۲) در کشور ما خاک های ..... در نواحی خشک استعداد کشاورزی ندارند .

۳) در کشور ما حدود ..... انرژی الکتریکی ما از برق حرارتی تامین می گردد .

۴) منابع گاز خانگیران در استان ..... واقع شده است .

۵) به ساعت ۷ تا ۱۱ شب که هوا تاریک است و همه ی چراغ هاروشن می گردد و مصرف برق بالاست ..... می گویند .

۶) تاسیس سلسله ی صفویه در سال ۹۰۷ هجری اتفاق افتاده استیعنی در .....قرن .....هجری.

۷) مسلمانان درهدایت کشتی ها مهارت داشتند آن با توجه به .....سیر خودشان رادراروپا پیدا می کردند.

۸) به محلی که درآنجا درباره ستارگان و صور فلکی تحقیق و مطالعه می کردند ..... می گفتند .

د

پاسخ دهید . www.mamplus.com

۱) د ر هنگام تصمیم گیری اولین کاری که باید انجام دهیم چیست ؟

۲) مشخص نمایید هرکدام از گیاهان و محصولات زیردرچه نوع آب و هوایی محصول می دهند یعنی سازگاری دارند ؟

خرما : سیب زمینی : گندم : برنج :

هلو : ذرت : نیشکر : زردآلو :

۳) بیشتر دانشمندان معتقدند نفت از انباشته شدن بقایای جانوران و گیاهان در کف دریاهای قدیمی به وجود آمده است . این مواد چگونه به نفت تبدیل شده اند ؟

۴) بیشتر گاز تولید ی ایران در منطقه جنوب کشور است این مناطق را با ذکر استان هایشان نام ببرید ؟

۵) می دانیم که مهم ترین علت پیشرفت علمی مسلمانان تعالیم دین اسلام بود با بیان نمودن ۳ دلیل که در کتاب آمده درستی این امر را مشخص کنید ؟

پیروز و سربلند باشید

بسمه تعالی

نام ونام خانوادگی:

آزمون اجتماعی

پایه ششم

ردیف	سوال
۱	**گزینه درست را علامت بزنید.**
	الف:بزرگترین تجارت در جهان امروز ؟ صادرات پنبه ◯ صادرات گاز ◯ صادرات نفت ◯ صادرات نفت وگاز ◯ **ب:اولین چاه نفت ایران در کجا حفر شد؟** آبادان ◯ مسجد سلیمان ◯ آغاجاری ◯ گچساران ◯ **ج:مهمترین گروه گیاهان زراعی؟** غلات ◯ حبوبات ◯ میوه های جالیزی ◯ برنج ◯ **د:کدام خاک برای کشاورزی مناسب نیست ؟** زمینهای سنگلاخی ◯ جلگه ها ◯ خاک های آبرفتی ◯ دشت های هموار ◯
۲	**صحیح یا غلط بودن هر کدام را علامت بزنید.** www.mamplus.com
	اگر تصمیم درستی گرفتیم ولی دوستانمان ما را مسخره کردندباید از انجام آن منصرف شویم . ص ◯ غ ◯ مهمترین عامل در پیشرفت علمی در جهان اسلام تعالیم دین اسلام بود . ص ◯ غ ◯ اولین بیمارستان دوره ی اسلامی بیمارستان عضدالدوله دیلمی بود . ص ◯ غ ◯ سبزیجات ومیوه های ایرانی به دلیل بارندگی زیاد از مرغوبیت بهتری نسبت به میوه های دیگر کشورها برخوردار است . ص ◯ غ ◯
۳	**جاهای خالی را با کلمات مناسب کامل کنید.**
	در زمان مصرف برق به ساعات ۷ تا ۱۱ شب ساعات ..... می گویند . مسلمانان به کمک.....موقعیت ستاره ها را مطالعه می کردند. سامانیان در شهر.....کتابخانه ی عظیمی داشتند که دانشمندمعروف.....سال ها در آن مشغول تحصیل و مطالعه بودند.

۴	پاسخ دهید
	چند مورد صرفه جویی در مصرف برق را بیان کنید؟(۲مورد)
	دو تن از امامان که کلاسهای درس داشتند و شاگردان زیادی را پرورش دادند، نام ببرید.
	مراکز علمی جهان اسلام را نام ببرید. www.mamplus.com
	برچسب انرژ ی چیست وچه کمکی به ما در خرید وسایل می کند .
	انواع انرژی ها را نام ببرید وبگویید به چه انرژی تجدید ناپذیر می گویند؟
	کشت گلخانه ای را تعریف ومزیت آن را بنویسید .
	مراحل تصمیم گیری را نام ببرید .
	شما فرداآزمون دارید ودوستتان ازشما می خواهد با هم برای بازی به پارک بروید چه جوابی به او خواهید داد .
	تفاوت زراعت وباغداری را بنویسید .

نام: آزمون مطالعات اجتماعی

نام خانوادگی : (درس ۱تا۱۰) 38 نام آموزگار:آقای علی مقدم

الف) گزینه ی صحیح را انتخاب کنید www.mamplus.com

۱.بیت زیر به کدام یک از دلایل اهمیت دوستی اشاره می کند؟

" تو اول بگو با کیان زیستی من آن گه بگویم که تو کیستی"

الف) تأثیر دوست بر انسان ☐ ب) لذت هم نشینی با دوست ☐

ج) نیاز انسان به دوست ☐ د) هم فکری با دوست ☐

۲.

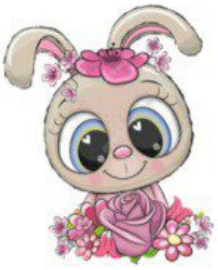

اولین کار مهم در تصمیم گیری کدام است؟

الف) خوب فکر کردن وانتخاب بهترین راه ☐

ب) خوب فکر کردن واجرای عمل ☐

ج) بررسی راه حل ها وپیش بینی نتایج ☐

د) خوب فکر کردن وجمع آوری اطلاعات ☐

۳.نام گیاهی است یکساله وبه دو شکل بهاره وپاییزه کشت می شود وکشت آن در همه ی استان ها ی کشور ما رایج است؟

الف) لوبیا ☐ ب) برنج ☐ ج) گندم ☐ د) خرما ☐

٤.

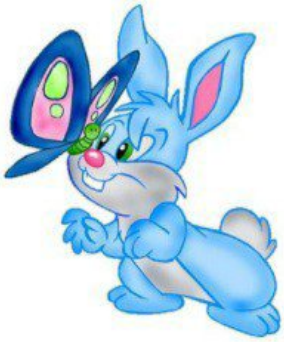

ابن سینا در سال ۳۷۰ هجری به دنیا آمده ودر سال ٤۲۸ هجری از دنیا رفته است. اودر چه قرنی زندگی می کرد؟

الف) در نیمه ی دوم قرن چهارم تا نیمه ی اول قرن پنجم ☐

ب) در نیمه ی دوم قرن چهارم تا نیمه ی دوم قرن پنجم ☐

ج) در نیمه ی دوم قرن سوم تا نیمه ی اول قرن چهارم ☐

د) در نیمه ی اول قرن سوم تا نیمه ی دوم قرن چهارم ☐

٥.کدام یک از عوامل طبیعی در کشاورزی است؟

الف) بذر ☐ ب) آب وهوا ☐ ج) کود ☐ د) سم ☐

ب) صحیح یا غلط بودن جملات زیر را مشخص کنید

۱.انرژی هسته ای، آلودگی محیط زیستی ندارد ص ☐ غ ☐

۲.بخش وسیعی از کشور ما، در منطقه ی خشک ونیمه خشک قرار دارد ص ☐ غ ☐

۳.دوستی ها حد ومرز مشخصی دارند ص ☐ غ ☐

٤.در دوره ی اسلامی، اغلب دانشمندان کتاب های خود را به زبان یونانی می نوشتند ص ☐ غ ☐

٥.تصمیم گیری یعنی انتخاب کردن است

ج) جاهای خالی را با کلمات مناسب پر کنید

۱.استان ..... دارای معادن اورانیوم است

۲.امام علی (ع) به فرزندش توصیه می کند که "با ..... همدلی و رفاقت کن تا از آنان باشی"

۳.غلات، ..... و ..... در گروه مهم از گیاهان زراعی هستند.

٤.منابع گاز شمال شرقی ایران ،..... در استان خراسان رضوی است.

٥.مسلمانان از علوم ..... و..... برای انجام عبادت ها وکشتیرانی بهره گرفتند.

د) به سوالات زیر پاسخ دهید

www.mamplus.com

۱.چه عواملی موجب گسترش علوم وفنون در دوره ی اسلامی شد؟

۲.تفاوت انرژی های نو وسوخت های فسیلی چیست؟

۳.اصطلاحات زیر را تعریف کنید

الف) باغداری:

ب) نظامیه:

٤.چه زمین هایی برای کشاورزی مناسب نیستند؟

٥.چرا برخی از انسان ها توان "نه" گفتن را ندارند؟

٦.

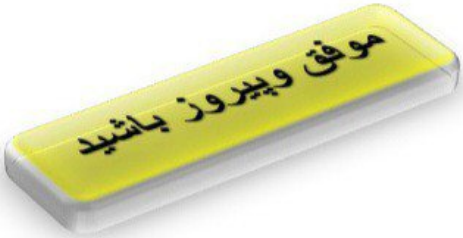

تصمیمات مهم در چه چیزی اثر می گذارند؟

باسمه تعالی

نام و نام خانوادگی: ..... آزمون مطالعات اجتماعی(درس ۱ تا ۱۲) – پایه ششم ابتدایی تاریخ: / /

ردیف	با نشاط و خرّمی درس هایتان را خوب بخوانید و اخلاق خود را نیکو کنید. سعی کنید برای اسلام و کشورتان مفید باشید. امام خمینی (ره)	✓×
۱	**قسمت های خالی را با کلمات مناسب کامل کنید.** الف) مهم ترین مزیّت کشت محصولات در گلخانه ..... است. ب) دلیل خوش عطر بودن میوه ها و سبزیجات ایرانی.....هوای ایران است. ج) مهم ترین علت پیشرفت علمی مسلمانان.....بود د) همزمان با ساختن مسجد امام معادن .....در اطراف شهر اصفهان کشف شدند.	
۲	**درست یا نادرست بودن جملات زیر را مشخص نمایید.** الف) گنبد یکی از نشانه های معماری اسلای است صحیح ☐ غلط ☐ ب) مسلمانان به کمک اسطرلاب موقعیت ستاره ها را مطالعه می کردند . صحیح ☐ غلط ☐ ج) بزرگترین نیرو گاه بادی ایران در شهر یزد قرار دارد . صحیح ☐ غلط ☐ د) نفت خام پس ازاستخراج از طریق لوله به پالایشگاه منتقل می شود صحیح ☐ غلط ☐ و) تصمیمات سریع حتما دارای نتیجه ای خوب هستند . صحیح ☐ غلط ☐	
۳	**گزینه صحیح را انتخاب نمایید.** www.mamplus.com الف) کدام گزینه درست است ؟ ۱) گچساران ،میدان گازی ☐ ۲) مارون ،استان بوشهر ☐ ۳) عسلویه ،میدان نفتی ☐ ۴)سرخون ،استان هرمزگان ☐ ب) کدام گزینه زیر عوامل تاثیر گذار تصمیم های ما را درست بیان می کند ؟ ۱) دوستان ،مشورت ، پیش بینی ☐ ۲) آینده ، دوستان ،مشورت ☐ ۳) پیش بینی ، آینده ، دوستان ☐ ۴) مشورت، دوستان ،تصمیم به موقع ☐ ج) کدام گزینه در مورد کاخ عالی قاپو درست نیست ؟ ۱) ۷طبقه با ۱۸ ستون در ایوان ☐ ۲) پنجاه اتاق و تالار های تزئین شده با مینیاتور ☐ ۳) نقاش مینیاتور آن استاد عباسی ☐ ۴) شاه عباس در آن به امور کشوری پرداخت ☐ د) معروف ترین بیمارستان دوره اسلامی در کجا و توسط چه کسی بناه شده است؟ ۱) نیشابور ، خواجه نظام الملک ☐ ۲) ری ،زکریّای رازی ☐ ۳) اهواز ، ابوعلی سینا ☐ ۴) بغداد ، عضدالدوله دیلمی ☐	
۴	**به سوالات زیر پاسخ کامل دهید.** از نظر حضرت علی (ع) ویژگی های یک دوست خوب را بنویسید؟(۳مورد) ادامه سوالات در صفحه ۲	

۵	چه خاک ها و زمین هایی برای کشاورزی مناسب نیستند ؟	
۶	خصوصیات گیاه گندم را بیان کنید ؟(۴مورد)	
۷	برق حرارتی به چه روشی تولید می شود ؟	
۸	انرژی هسته ای چگونه تولید می شود ؟ www.mamplus.com	
۹	مدارس نظامیّه به چه نوع مدارسی گفته می شد؟	
۱۰	تفاوت های مسجد امام و مسجد شیخ لطف الله را بیان کنید ؟(۳مورد)	
۱۱	در زمان قدیم کاروانسرا چگونه محلّی بود؟	

حضرت علی بن ابیطالب فرموده اند:

((از دست دادن فرصت موجب پشیمانی و اندوه است.))

موفق و سربلند باشید . گروههای آموزشی ابتدایی استان خوزستان

آزمون اجتماعی (درس ۱ تا ۱۱) 40 آموزگار زهرا حیدری

نام و نام خانوادگی : .....

۱- درست یا نادرست بودن جملات زیر را مشخص نمایید. (✓ درست . ✗ نادرست)

- ❖ یک دوست همیشه زندگی انسان را به سوی موفقیت تغییر می دهد. .....
- ❖ رصدخانه محل تحقیق درباره ی ستارگان بود. .....
- ❖ وقتی کسی از ما چیزی می خواهد که نادرست است، باید قاطعانه بگوییم نه! .....
- ❖ همه ی تصمیماتی که ما میگیریم نتیجه ی مثبتی در زندگی ما می گذارند. .....
- ❖ دومین مرحله ی تصمیم گیری، پیش بینی نتیجه ی هر انتخاب است. .....
- ❖ سیب زمینی گیاهی گرمسیری است. .....
- ❖ دین اسلام از سرزمین عربستان طلوع کرد. .....
- ❖ پر جمعیت ترین شهر ایران، اصفهان است. .....

۲- جاهای خالی را با کلمات مناسب پر نمایید. www.mamplus.com

- ❖ اولین مرحله در تصمیم گیری ..... است.
- ❖ یکی از عوامل انسانی کشاورزی، مواد است که شامل ..... و ..... و ..... می باشد.
- ❖ بعد از غلات مهم ترین منابع غذایی مردم ایران ، ..... و ..... است.
- ❖ با توجه به نمودار زمان، سال ۸۱۵ در نیمه ی ..... از قرن ..... قرار دارد.
- ❖ در دوره ی اسلامی به دانشمندان ..... می گفتند.
- ❖ رودخانه ی ..... از وسط شهر اصفهان عبور می کند.

۳- چهار بنای تاریخی که در اطراف میدان نقش جهان (میدان امام) قرار دارند را نام ببرید.

۴- سه گروه عمده ی انرژی را نام برده و بنویسید کدامیک بیش ترین انرژی مورد نیاز ما را تامین می کنند؟

۵- زراعت و باغداری را تعریف کرده و برای هر کدام سه مثال بنویسید. www.mamplus.com

۶- حفظ دوستی یعنی چه؟ سه راه برای حفظ دوستی پیشنهاد دهید.

۷- مراحل عمده ی کشاورزی را به ترتیب نوشته و در مورد هر کدام کمی توضیح دهید.

۸- برای حفظ محیط زیست، برق آبی بهتر است یا برق حرارتی؟ چرا؟

۹- نظامیه یعنی چه؟

۱۰- مهم ترین علت های پیشرفت علمی مسلمانان چه بودند؟ (سه مورد را بنویسید)

۱۱- نام دیگر انرژی هسته ای چیست؟ مزایا و معایب آن را بنویسید.

نام و نام خانوادگی:	باسمه تعالی « ارزشیابی مطالعات اجتماعی ششم دروس ۹ تا ۱۲ »	طراح : حسینی پایه : ششم

41

الف

جملات درست را با علامت (√) و نادرست را با علامت (×) مشخص کنید .

۱) پیامبر (ص) پس از هجرت از مکه به مدینه ، حکومت اسلامی تشکیل دادند . ( )

۲) مسلمانان برای رفع نیازهای جدید خود به علوم ریاضی و ستاره شناسی احتیاج داشتند . ( )

۳) گنبد یکی از نشانه های معماری اروپایی است . ( )

۴) در زمان ساختن مسجد شیخ لطف ا... معادن سنگ مرمر اصفهان کشف شد . ( )

۵) مهم ترین عامل آسودگی سفر کاروان ها در دوره ی صفویه ساختن راه ها بود . ( )

۶) خیام در سال ۵۱۷ وفات یافتند بنابراین وفات ایشان در نیمه ی اول قرن ششم هجری است . ( )

ب

گزینه ی درست را مشخص کنید . www.mamplus.com

۱) مسلمانان فن کاغذ سازی را از چه کسانی آموختند ؟

الف) ایرانی ها ☐ ب) چینی ها ☐ ج) یونانی ها ☐ د) رومی ها ☐

۲) سامانیان در کدام شهر ، کتابخانه ای عظیم برپا کردند ؟

الف)بخارا ☐ ب) سمرقند ☐ ج) نیشابور ☐ د) بغداد ☐

۳) ساختن مسجد شیخ لطف ا... چندسال طول کشید ؟

الف) ۱۰ سال ☐ ب) ۱۸ سال ☐ ج) ۲۳ سال ☐ د) ۴۰ سال ☐

۴) چه کسی حکومت صفویه را تاسیس کرد ؟

الف) شاه اسماعیل ☐ ب) شاه سلطان حسین ☐ ج) شاه عباس ☐ د) نادرشاه ☐

۵) ترکان عثمانی در زمان حکومت صفویه ، در کدام سمت ایران حکومت می کردند ؟

الف) شمال ☐ ب) جنوب ☐ ج) شرق ☐ د) غرب ☐

۶) شهر اصفهان در کجا قرار دارد ؟

الف)کوهپایه های البرز ☐ ب) جنوب البرز ☐ ج)کوهپایه های زاگرس ☐ د) جنوب زاگرس ☐

۷) کدام شخصیت ریاضی دان ، ستاره شناس ، فیلسوف و دانشمند علم تاریخ و جغرافیاست ؟

الف) خوارزمی ☐ ب) خیام ☐ ج) رازی ☐ د) ابوریحان بیرونی ☐

۸) ترجمه آثار علمی چه ملت هایی باعث پیشرفت مسلمانان شد ؟

الف) ایران و یونان ☐ ب) اروپائیان ☐ ج) مصر ویونان ☐ د) اسپانیا و پرتقال ☐

۹) در کدام گزینه همه ی پایتخت های صفویه آمده است ؟

الف) تبریز ، قزوین ، اصفهان ☐ ب) تبریز ، مشهد ، اصفهان ☐

ج) بخارا ، شیراز ، اصفهان ☐ د) تبریز ، شیراز ، اصفهان ☐

۱۰) کدام یک از آثار تاریخی زیر مربوط به شهر اصفهان نمی باشد؟

الف) میدان امام ☐ ب)پل خواجو ☐ ج) کاخ بیستون ☐ د) مسجد امام ☐

۱۱) عامل اصلی که در زمان صفو یه باعث شدکه کاروان هابه آسودگی سفر کنند وسفرنامه ها ویژگی درکدام است ؟

الف) رونق تجارت ☐ ب) برقراری امنیت ☐ ج) سود فراوان ☐ د) ایجاد کاروان سرا ☐

۱۲) کدام گزینه شامل دانشمندان ، نویسندگان و هنرمندان دوره ی صفویه است؟

۱) کمال الدین بهزاد- شیخ بهایی - علیرضا عباسی - علامه مجلسی ☐

۲) شیخ بهایی - ابوریحان بیرونی - علیرضا عباسی - کمال الدین بهزاد ☐

۳) علیرضا عباسی - ابوعلی سینا - علامه مجلسی - شیخ بهایی ☐

۴) شیخ بهایی - خواجه نظام الملک - کمال الدین بهزاد - علیرضا عباسی ☐

ج	جاهای خالی را کامل کنید . ۱) برخی از کتیبه های مسجد امام به قلم استاد ..... نوشته شده است . ۲) نقاشی های مینیا تو ری کاخ عالی قاپو کار استاد ..... است . ۳) شهر اصفهان به فرمان ..... به پایتختی صفویه انتخاب گردید . ۴) دشمنان دولت صفو یه که در غرب ایران قرار داشتند ..... نام داشتند . ۵) مسلمانان آثار علمی ملت ها را به زبان ..... ترجمه می کردند و از آن ها استفاده می کردند . ۶) دانشگاه جندی شاپور در اهواز در زمان ..... تأسیس شد . ۷) صفویان مذ هب ..... را مذ هب رسمی ایران اعلام کردند . ۸)ایرانیان دردانش پزشکی بسیار پیشرفت کردند .....و.....در این زمینه شهرت جهانی دارند .
د	پاسخ دهید . ۱)مفاهیم زیر را تعریف کنید : www.mamplus.com خط زمان :..... مدارس نظامیه :..... نقشه ی گردشگری : ..... سفرنامه : .....
	۲) در دوره ی اسلا می به چه کسانی حکیم می گفتند ؟ چرا ؟
	۳) دوره ی عصر تاریکی اروپا چه دوره ای است ؟
	۴) دلایل اصلی گسترش هنر و معماری در دوره ی صفو یه را بنویسید ؟ (۴ مورد)
	۵) درآمد حکومت و مخارج شاه و درباریان صفوی چگونه تأمین می شد ؟
	۶) به چه دلایلی اصفهان به نصف جهان معروف شد ؟
	۷) کالاهای صادراتی دوره صفویه را نام ببرید .
	۸) مسلمانان چگونه مسیر خود را در دریاها پیدا می کردند ؟ اسطرلاب چه وسیله ای بود ؟ **عزیزان موفق باشید**

سوالات امتحان درس : **مطالعات اجتماعی** نوبت امتحانی : **نیم سال اول** **نام و نام خانوادگی** :	بسمه تعالی 42 اداره کل آموزش و پرورش استان ..... مدیریت آموزش و پرورش شهر..... دبستان	پایه : **ششم** ساعت شروع امتحان : **۱۰ صبح** مدت امتحان : **۷۵ دقیقه** تعداد صفحه : **۲**

ردیف	سوالات
۱	**در عبارت های زیر جاهای خالی را با کلمات مناسب کامل کنید.** **الف)** دین اسلام از سرزمین ..... طلوع کرد. **ب)** مرحله ی اول تصمیم گیری ..... است. **پ)** منظور از طلای سیاه ..... است. **ت)** شهر اصفهان در کوهپایه های ..... قرار دارد. **ث)** در اوضاع آشفته ی اوایل قرن دهم هجری ..... سلسله ی صفویه را تأسیس کرد.
۲	**درستی یا نادرستی هر یک از عبارت های زیر را مشخص کنید.** **الف)** مبدأ تاریخ مسلمانان هجرت پیامبر اکرم (ص) از مکّه به مدینه است. (.....) **ب)** بعد از غلّات، مهمترین منبع غذایی، حبوبات و محصولات جالیزی هستند. (.....) **پ)** خرما در مناطق سردسیری رشد می کند و نمی تواند گرمی هوا را تحمّل کند. (.....) **ت)** در دوستی ها نباید حد و مرزی داشته باشیم. (.....) **ث)** مسجد شیخ لطف الله در شهر اصفهان، مناره هایی با بیش از ۴۰ متر ارتفاع دارد. (.....)
۳	**در هر مورد، گزینه ی صحیح را انتخاب نمایید.** www.mamplus.com **الف)** کدام یک از موارد زیر مهمترین علّت پیشرفت علمی مسلمانان است؟ ستاره ی قطبی ☐ اسطرلاب ☐ ساخت کشتی ☐ تعالیم دین اسلام ☐ **ب)** استفاده از فکر و تجربه ی دیگران در تصمیم گیری چه نامیده می شود؟ انتخاب بهترین راه ☐ مشورت ☐ تصمیم گیری به موقع ☐ پیش بینی نتیجه ☐ **پ)** کدام یک از موارد زیر از آثار تاریخی و اماکن دیدنی شهر اصفهان **نیست**؟ کاخ عالی قاپو ☐ بازار قیصریه ☐ مسجد امام ☐ تخت سلیمان ☐ **ت)** کدام یک از عوامل زیر جزء عوامل طبیعی مؤثر در کشاورزی **نیست**؟ آب و هوا ☐ سرمایه ☐ خاک ☐ آب ☐ **ث)** معروفترین بیمارستان دوره ی اسلامی که داروخانه نیز داشت توسط چه کسی در بغداد بنا شده بود؟ عضدالدوله دیلمی ☐ نظام الملک ☐ شیخ بهایی ☐ کمال الدین بهزاد ☐

ردیف	ادامه ی سوالات

۴

موارد ستون (الف) را به موارد مناسب از ستون (ب) وصل کنید.

(الف)	(ب)
یکی از نشانه های معماری اسلامی است.	کتیبه
محلی برای تحقیق در مورد ستارگان است.	تبریز
یکی از نیروگاه های اتمی ایران در این شهر است.	گنبد
نشان می دهد هر واقعه در چه زمانی اتّفاق افتاده است.	رصد خانه
نوشته هایی روی سنگ و کاشی است.	بوشهر
یکی از پایتخت های سلسله ی صفویه بوده است.	خطّ زمان

۵

به پرسش های داده شده پاسخ کوتاه دهید. www.mamplus.com

پرسش	پاسخ
دانشگاه های امروز جهان تقلیدی از چیست؟	
کالاهای مهم صادراتی ایران در زمان صفویان چه چیزهایی بودند؟	
چرا انسان نمی تواند تنها زندگی کند؟	
در چه زمین هایی می توان محصول کشاورزی فراوان به دست آورد؟	

۶

به هر کدام از پرسش های داده شده پاسخ دهید.

الف) نفت چگونه بوجود می آید؟

ب) منظور از کشت گلخانه ای چیست؟

پ) سه مورد از فواید دوستی را بنویسید.

ت) انرژی هسته ای چگونه پدید می آید؟ **و** فرق مهم آن با سایر انرژی ها در چیست؟

ث) عوامل گسترش هنر و معماری در دوره ی صفویه را نام ببرید.

بازخورد توصیفی:

موفق باشید

نام و نام خانوادگی:

.....

پایه: ششم

تعداد صفحه سؤال: ۳ صفحه

جمهوری اسلامی ایران

اداره ی کل آموزش و پرورش شهر تهران

اداره ی آموزش و پرورش شهر تهران منطقه ۲ تهران

پیش دبستان و دبستان پسرانه سرای دانش مرزداران

نام درس: مطالعات اجتماعی

نام دبیر: خانم موسی نژاد

43

ردیف	سؤالات www.mamplus.com
۱	**پاسخ های صحیح را با پر کردن مربع ها در جلوی هر یک از موارد مشخص کنید.** -اگر خطایی از دوستمان دیدیم ، عیب جویی نکنیم. ص ☐ غ ☐ -همه ی تصمیمات ما مثبت و خوب است. ص ☐ غ ☐ -اصلاح خاک از مراحل داشت است. ص ☐ غ ☐ - در آفریقا ، اسلام به الجزایر نیز راه یافت. ص ☐ غ ☐
۲	**پاسخ صحیح هر یک از موارد زیر را با پر کردن فقط یکی از مربع ها مشخص کنید.** -اوج شکوفایی شهر اصفهان مربوط به کدام دوره است؟ الف)ساسانیان ☐ ب)سامانیان ☐ ج) زندیه ☐ د) صفویه ☐ -به ترتیب « نظامیه » و « معروف ترین بیمارستان در بغداد» توسط چه کسی تاسیس شد؟ الف) خواجه نظام الملک - عضدالدوله ☐ ب)عضدالدوله-خواجه نظام الملک ☐ ج) ابوعلی سینا-عضدالدوله ☐ د) اسماعیل جزری-عضدالدوله ☐ -سرزمین های اسلامی تحت تاثیر قرآن و تعالیم اسلامی و استفاده از دانش و فنون گذشته به تدریج به .....تبدیل شدند. الف) الگوی مذهبی جهان ☐ ب) کانون علمی جهان ☐ ج) الگوی علمی جهان ☐ د)کانون مذهبی جهان ☐ -کدام نیروگاه اتمی ایران در آستانه ی تولید برق قرار دارد؟ الف) یزد ☐ ب) اراک ☐ ج) بوشهر ☐ د) اهواز ☐

۳	جاهای خالی را با کلمات مناسب پر کنید. الف)در مقابل خواسته های نا به جا باید مهارت..... را بیاموزیم. ب)انتخاب از بین دو یا چند مورد ..... نام دارد. ج)سیب زمینی از نظر شرایط آب و هوایی با مناطق ..... سازگاری دارد. د) گیاهی یک ساله که به دو شکل پاییزه و بهاره کشت می شود، .....است. ت) به زغال سنگ ، نفت و گاز و مشتقات آن ها نظیر گازوئیل و بنزین،..... می گویند. س) دین اسلام از سرزمین ..... طلوع کرد.	
۴	در زمان گسترش اسلام چه پیشرفت هایی پدید آمد؟	
۵	عوامل گسترش علوم و فنون در دوره ی اسلامی را نام ببرید.(۴ مورد) www.mamplus.com	
۶	دلایل نیاز مسلمانان به علم ریاضیات و ستاره شناسی را نام ببرید.(۴ مورد)	
۷	شاه عباس برای چه اموری از کاخ عالی قاپو استفاده می کرد؟	
۸	کاربرد خط زمان چیست؟	
۹	انرژی هسته ای را تعریف کنید.	

۱۰	نفت چگونه تهیه می شود؟	
۱۱	سه گروه عمده ی انرژی را نام ببرید.	
۱۲	مزایای کشت گلخانه ای را شرح دهید.	
۱۳	سه گروه عمده ی گیاهان زراعی را نام ببرید. www.mamplus.com	
۱۴	چند نمونه از خاک هایی که استعداد کشاورزی دارند را نام ببرید؟	
۱۵	عوامل موثر برکشاورزی را نام ببرید و مثال بزنید.	
۱۶	هنگام تصمیم گیری باید به چه نکاتی توجه کنیم؟	
۱۷	حفظ دوستی یعنی چه؟	

آزمون: مطالعات اجتماعی (نوبت اوّل)	44	تاریخ آزمون: ...../...../.....
نام :	اداره‌ی آموزش و پرورش	مدّت آزمون: ..... دقیقه
نام خانوادگی :		تعداد صفحه: ۲ صفحه
کلاس: ششم ابتدایی شماره:	دبستان	آموزگار: .....

بخیل آسایش ندارد.

سؤالات زیر را با دقّت بخوانید و به هر سؤال پاسخ مناسب بدهید.

درست یا نادرست بودن جمله‌های زیر را با علامت مناسب، مشخّص کنید. (۱۰/۲ امتیاز)

	درست	نادرست
۱. همه‌ی افراد برای دوستی و رفاقت با ما شایستگی دارند. www.mamplus.com	☐	☐
۲. برای اینکه خوب تصمیم‌گیری کنیم باید نتایج هر انتخاب را پیش‌بینی کنیم.	☐	☐
۳. بخش وسیعی از کشور ما در منطقه‌ی خشک و نیمه‌خشک قرار دارد.	☐	☐
۴. انرژی‌های نو برخلاف سوخت‌های فسیلی محیط‌زیست را آلوده می‌کنند.	☐	☐
۵. عصر صفویه، عصر شکوفایی دانش و معماری هنر در ایران است.	☐	☐

جاهای خالی زیر را با نوشتن کلمه‌های مناسب پر کنید. یک کلمه اضافه می‌باشد. (۱۰/۲ امتیاز)

« یادگیری – دیگران – چین – بدان – فسیلی – گلخانه‌ای »

۱. امام علی(ع) می‌فرمایند: «با نیکان همدلی و رفاقت کن تا از آنان باشی و از ..... جدا شو تا از آنان نباشی.»

۲. کشت ..... در مقایسه با سایر کشت‌ها از نظر صرفه‌جویی در مصرف آب بسیار بهتر است.

۳. به زغال‌سنگ، نفت و گاز و مشتقّات آنها نظیر گازوئیل و بنزین،سوخت‌های ..... می‌گویند.

۴. پیامبر گرامی اسلام(ص) فرمودند: «به دنبال کسب علم باشید؛ حتّی اگر مجبور شوید تا ..... بروید.

۵. کم‌خوابی می‌تواند موجب خستگی، بداخلاقی و کندی ..... بشود.

با توجّه به پرسش‌های زیر، مناسب‌ترین گزینه را انتخاب کنید. فقط یکی از گزینه‌ها را علامت بزنید. (۲۴/۳ امتیاز)

۱. بنا به فرموده‌ی پیامبر گرامی اسلام(ص) بدترین افراد چه کسانی هستند؟

الف) سخن‌چین ○ ب) دزد ○ ج) کسی که بین دوستان جدایی می‌اندازد ○ د) گزینه‌های الف و ج ○

۲. کدام یک از گزینه‌های زیر از مراحل اصلی تصمیم‌گیری نمی‌باشد؟

الف) خوب فکر کردن ○ ب) مقایسه کردن ○ ج) پیش‌بینی نتایج ○ د) انتخاب بهترین راه ○

۳. به کشت و پرورش درختانی که بعد از گذشت چند سال محصول می‌دهند، چه می‌گویند؟

الف) کشاورزی ○ ب) زراعت ○ ج) باغداری ○ د) کاشت ○

۴. به برق تولید شده در سدها چه می‌گویند؟

الف) برق حرارتی ○ ب) برق آبی ○ ج) برق سدّی ○ د) برق توربینی ○

۵. یک کیلوگرم اورانیوم معادل سوختن چند بشکه نفت، انرژی تولید می‌کند؟

الف) ۱۰۰ بشکه ○ ب) ۱۰۰۰ بشکه ○ ج) ۱۲۰۰ بشکه ○ د) ۱۵۰۰ بشکه ○

۶. به محلّ تحقیق درباره‌ی ستارگان چه می‌گفتند؟

الف) جندی‌شاپور ○ ب) رصدخانه ○ ج) نظامیه ○ د) اُسطرلاب ○

۷. سلسله‌ی صفویه در چه سالی تأسیس شد؟

الف) ۹۰۷ هجری ○ ب) ۹۹۶ هجری ○ ج) ۱۰۰۶ هجری ○ د) ۱۱۳۵ هجری ○

۸. کدام یک از موارد زیر، مربوط به برنامه‌ی نامتعادل است؟

الف) تفریح و سرگرمی ○ ب) تماشای تلوزیون ○ ج) ۹ ساعت خواب ○ د) درس خواندن ○

جمله‌های زیر را با دقّت بخوانید و سپس عبارت‌های مرتبط را به یکدیگر وصل کنید. (۸/۲ امتیاز)

امتیاز د

۱ وفاداری به دوست	۵ نقش جهان
۲ سیب‌زمینی	۶ دفاع از دوستان در غیاب آنها
۳ مبدأ تاریخ مسلمانان	۷ هجرت پیامبر(ص)
۴ میدان امام (ره)	۸ گیاهی سردسیری

جدول زیر را با نوشتن کلمات مناسب کامل کنید. (۸/۲ امتیاز)

امتیاز ه

مذهب رسمی کشور ایران در زمان صفویه	دشمنان قدرتمند صفویان در غرب و شرق	محلّ استراحت و تأمین آذوقه‌ی مسافران و چهارپایان	شاه عبّاس در این کاخ به امور کشور می‌پرداخت.
.....	..... و	.....	.....

به پرسش‌های زیر پاسخ کوتاه بدهید. (۱۵/۳ امتیاز) www.mamplus.com

امتیاز و

۱. حد و مرز دوستی تا کجاست؟ .....

۲. عوامل انسانی مؤثر در کشاورزی را نام ببرید؟ .....

۳. از روی چه چیزی می‌توان فهمید که میزان مصرف و کارایی یک وسیله چقدر است؟ .....

۴. مهم‌ترین علّت پیشرفت علمی مسلمانان چه بود؟ .....

۵. سه شهر پرجمعیّت ایران را به ترتیب نام ببرید. .....

به سؤالات زیر پاسخ تشریحی(کامل) دهید. پاسخ خود را با خطّی خوش و خوانا بنویسید. (۲۵/۵ امتیاز)

امتیاز ز

۱. وقتی کسی از ما چیزی یا کاری را می‌خواهد که به نظرمان نادرست است باید چه کار کنیم؟ .....

.....

۲. زراعت یعنی چه؟ (با ذکر مثال) .....

.....

۳. انرژی‌های نو(قابل تجدید) را تعریف کرده و دو مثال بزنید؟ .....

.....

۴. توضیح دهید که برق حرارتی چگونه تولید می‌شود؟ .....

.....

.....

۵. به چه برنامه‌ای، «برنامه‌ی متعادل» گفته می‌شود؟ .....

.....

.....

○ خیلی خوب ○ خوب ○ قابل قبول ○ نیاز به تلاش

بازخورد آموزگار: .....

.....

امتیاز نهایی — امضای والدین

امام صادق(ع): خدا اموال را برای اینکه در جهت الهی هزینه کنید به شما عطا کرده است؛ نه اینکه آن را بیندوزید.

اداره آموزش و پرورش شهرستان میبد			45 آموزشگاه علمی آزاد بیست		
نام	نام خانوادگی	آموزگار	پایه/کلاس	طراح	زمان
		آقای طیبی	ششم	سجاد ملا خلیلی میبدی	۱۵ دقیقه

ردیف	آزمونک درس۱۰تا ۱۱ از کتاب مطالعات اجتماعی	امتیاز
صحیح - غلط	➢ در دوره اسلامی صدها مغازه کتاب فروشی در شهر هایی چون هرات و نیشابور و بخارا وجود داشت ( ) ➢ میدان امام به فرمان شاه عباس صفوی در مرکز شهر اصفهان ساخته شد ( ) ➢ ساسانیان در بخارا کتاب خانه عظیمی داشتند که ابن سینا در انجا مشغول به تحصیل بود ( ) ➢ برخی کتیبه های مسجد شیخ لطف الله به قلم استاد علیرضا عباسی نوشته شده است ( )	وضعیت(بازخورد کلی آموزگار):
چهار گزینه ای	*مسلمانان برای انجام چه کار هایی به علم ریاضیات و ستاره شناسی نیاز داشتند ؟ الف)تائین جهت قبله ب)کشتیرانی در دریا ج)انجام عبادت ها د)همه موارد *خرج تحصیل و زندگی افرادی که در مدارس نظامیه تحصیل می کردند را ..... می داد ؟ الف)حکومت ب)فرمانروایان ج) دولت د)هیچ کدام *این مسجد از شاهکار های معماری اسلامی است و چهار ایوان در چهار جهت جغرافیایی دارد. الف)مسجد شیخ لطف الله ب)مسجد امام ج) مسجد جامع شاه عباسی د)مورد (ب)و (ج)	
جای خالی	✓ دانشگاه جندی شاپور در اهواز در زمان ساسانیان تا.....بعد از ورود اسلام به ایران به کار خود ادامه داد ✓ وقتی مسلمانان سرزمین های پهناور را فتح کردند.....و.....این سرزمین ها در اختیار آنان قرار گرفت ✓ .....نشان میدهد شهر اصفهان از گذشته های دور اهمیت زیادی داشته است	
تشریحی	الف)چه عواملی موجب گسترش علوم وفنون در دوره اسلامی شد؟ www.mamplus.com ب)دوره ی عصر تاریکی اروپائیان چه زمانی بود؟ ج)به چه علت به اصفهان نصف جهان می گویند؟ د)ویژگی ها و کاربرد های کاخ عالی قاپو رابنویسید؟ هـ)مسلمانان کتاب های کدام ملت هارا ترجمه می کردند؟	

دانش آموز عزیزم: سعی کن سوال را خوب بخوانی تا بتوانی پاسخ درست دهی.	امضا آموزگار:	امضا یکی از والدین:

این سوالات توسط دانش آموز و برای جهاد آموزشی شماره نه طراحی شده است

اداره آموزش و پرورش شهرستان میبد			46 آموزشگاه علمی آموزشی بی‌س‌ت		
نام	نام خانوادگی	آموزگار	پایه/کلاس	طراح	زمان
			ششم	امیرحسین محمدی نسب	15 دقیقه

ردیف	آزمونک درس....11و12.... از کتاب ..مطالعات اجتماعی.....	امتیاز
صحیح-غلط	➢ حاکمان صفوی به ویژه شاه عباس از هنرمندان وصنعتگران ودانشمندان حمایت می کردند ( ) ➢ مسجدامام 4ایوان داردو مناره هایش 20متر ارتفاع دارد ( ) ➢ درکاخ عالی قاپور 6 طبقه ساخته شده وحدود پنجاه اتاق دارد ( ) ➢ باساخته شدن مسجد امام معادن الماس ویاقوت در اطراف آن پیدا شدند ( )	وضعیت(بازخورد کلی آموزگار): این سوالات توسط دانش آموز و برای جهاد آموزشی شماره نه طراحی شده است
چهار گزینه ای	www.mamplus.com * ساخت مسجد شیخ لطف اللهچند سال طول کشیده است؟ الف)18سال ب) 15سال ج) 16سال د)17سال * جمعیت اصفهان جند نفر است الف)2 ملیون ب)3 ملیون ج) 1 ملیون د)4 ملیون *کالا های صادراتی مهم ایران در آن زمان چه بود؟ الف) ابریشم ب) خشکبار ج)سنگ قیمتی د) همه موارد	
جای خالی	✓ دراوایل قرن.....لوضاع سیاسی واجتماعی ایران نابسامان بود ✓ مشهورترین پادشاه صفوی.....اول است ✓ برخی کتیبه های مسجد امام به قلم استاد.....خطاط مشهور نوشته شده است	
تشریحی	الف) چه چیزی نشان دهنده ی اهمیت اصفهان در گذشته های دور می باشد؟ ب) مسجد شیخ لطف الله به فرمان چه کسی و چرا ساخته شد ؟ ج) _ دلایل سفر جهانگردان در گذشته چه بود ؟ د) چرا حاکمان افرادی را به کشور های دیگر برای کسب اطلاعات می‌فرستادند ؟ هـ)معمولا د کتی به ها چه چیز هایی نوشته میشود؟	

دانش آموز عزیزم سعی کن سوال را خوب بخوانی تا بتوانی پاسخ‌ت دهی	امضا آموزگار	امضا یکی از والدین

اداره آموزش و پرورش شهرستان میبد			48 آموزشگاه علمی آموزشی بیست		
نام	نام خانوادگی	آموزگار	پایه/کلاس	طراح	زمان
			ششم	دانیال آقایی	۱۵ دقیقه

ردیف	آزمونک درس۱۱ و ۱۲ از کتاب مطالعات اجتماعی	امتیاز
صحیح - غلط	➢ قزوین یکی از پایتخت های صفویه بوده است . ( ) ➢ اطراف میدان نقش جهان حدود ۵۴۰ متر طول دارد . ( ) ➢ مسجد جامع عباسی سه ایوان در سه جهت جغرافیایی دارد . ( ) ➢ شهر اصفهان در کوهپایه های زاگرس قرار دارد . ( )	
چهار گزینه ای	* تعدادی از کتیبه های مسجد امام توسط چه کسی نوشته شد ؟ الف) شاه عباس ب) علیرضا عباسی ج) شیخ لطف الله د) نامشخص * دومین شهر از نظر جمعیت چه شهری است ؟ الف) تهران ب) کرج ج) اصفهان د) مشهد * مسجد شیخ لطف الله چند طبقه دارد ؟ الف) ۱ ب) ۶ ج) ۵ د) ۲	
جای خالی	✓ ..... در مرکز شهر اصفهان ساخته شده است . www.mamplus.com ✓ روی نقشه گردشگری ..... و ..... نشان داده شده است . ✓ مناره های مسجد جامع عباسی ..... ارتفاع دارد .	
تشریحی	الف) سفرنامه چیست ؟ ب) کالا های صادراتی مهم در دوریه صفویه چه بوده است ؟ ج) همزمان با ساخته شدن کدام مسجد معادن سنگ مرمر در اصفهان کشف شد ؟ د) چرا اصفهان به نصف جهان معروف شد ؟ هـ) عواملی که موجب گسترش هنر و معماری در دوریه صفویه شد چه بود ؟	

دانش آموز عزیزم: سعی کن سوال را خوب بخوانی تا بتوانی پاسخ درست دهی.	امضا آموزگار:	امضا یکی از والدین:

این سوالات توسط دانش آموز و برای جهاد آموزشی شماره نه طراحی شده است

نام و نام خانوادگی :	بسمه تعالی	49
آزمون مطالعات اجتماعی	دبستان نبی اکرم (ص)	

الف **درستی و نادرستی عبارات زیر را مشخص کنید.**

۱.مسجد امام در شهراصفهان ،مناره هایی با بیش از ۴۰ متر ارتفاع دارد.

۲.بیشتر منابع نفتی ایران در غرب و شمال غرب قراردارد.

۳.حفظ و نگهداری دوستی یک موضوع مهم است.

۴. ابن سینا در بغداد مشغول تحقیق و مطالعه بود.

۵. خاک یکی از عوامل طبیعی موثر در کشاورزی است.

ب **جاهای خالی را کلمات مناسب پر کنید**

۱. ۸ ٪ انرژی جهان از ..... تامین می شود.

۲. مهمترین علت پیشرفت علمی مسلمانان.....بود.

۳. منظور از طلای سیاه.....است.

۴. سلسله ی صفویه را .....تاسیس کرد.

۵. بعد از غلات مهمترین منبع غذایی ..... و ..... هستند.

ج **موارد ستون (الف)را به موارد مناسب از ستون (ب) وصل کنید.** www.mamplus.com

(الف)	(ب)
نوشته هایی روی سنگ و کاشی است.	نیروی کار
محلی برای تحقیق در مورد ستارگان است.	بوشهر
معروفترین بیمارستان دوره ی اسلامی در بغداد توسط این شخص بناشد.	کتیبه
نیروگاه اتمی در این استان قرار دارد.	ایجاد گلخانه
یکی از روش های نو در کشاورزی است.	رصدخانه
نشان می دهد هر واقعه در چه زمانی اتفاق افتاده است.	انتخاب دوست
از موضوعات مهم در روابط دوستی است.	عضدالدوله دیلمی
از عوامل انسانی موثر در کشاورزی است.	خط زمان

د **گزینه ی درست را انتخاب کنید.**

۱.مبدا تاریخ مسلمان چیست؟

الف)میلاد پیامبر(ص) ب) مبعث پیامبر (ص) ج) هجرت پیامبر (ص) از مکه به مدینه د)هجرت پیامبر(ص) از مدینه به مکه

۲. استفاده از فکر و تجربه ی دیگران در تصمیم گیری چه نامیده می شود؟

الف)انتخاب بهترین راه ب)مشورت ج) تصمیم گیری د) پیش بینی

۳. مشهورترین پادشاه صفوی چه نام داشت ؟

الف) شاه سلطان حسین ب) شاه اسماعیل ج) شاه طهماسب د) شاه عباس

۴. در کدام یک از استان های کشورمان معادن اورانیوم وجود دارد؟

الف) یزد ب) اصفهان ج) بوشهر د) فارس

۵. کدام یک ازموارد زیر از آثار تاریخی و اماکن دیدنی شهر اصفهان نیست؟

الف)بازار قیصریه ب)کاخ عالی قاپو ج)تخت جمشید د)مسجدامام

م	**به سوالات زیر پاسخ کوتاه دهید.** ۱.سه پالایشگاه گاز را نام ببرید. ۲. مراکز علمی جهان اسلام را نام ببرید.(۲ مورد) ۳.از نظر پیامبر (ص) بدترین افراد چه کسانی هستند؟ ۴. چه زمین هایی برای کشاورزی مناسب نیستند؟ ۵.کالاهای صادراتی مهم ایران در زمان صفویان چه چیزهایی بودند؟
ی	**به سوالات زیر پاسخ کامل دهید.** www.mamplus.com ۱.مزایا و فواید داشتن دوست خوب را بنویسید.(۳ مورد) ۲.برق آبی چگونه تولید می شود ؟ ۳. چه عواملی موجب گسترش هنر و معماری در دوره ی صفویه شد؟(۴ مورد) ۴. مسجد شیخ لطف الله به فرمان چه کسی و برای انجام چه کارهایی ساخته شد؟ ۵. دو فعالیت مهم کشاورزی را نام ببرید و یک مورد را به دلخواه توضیح دهید. ۶. تصمیم گیری چه مراحلی دارد؟

بهترین مردم کسانی هستند که به حق قضاوت کنند.

امام صادق علیه السلام

« مطالعات اجتماعی »　　« درس ۸ تا ۱۱ »

ـ گزینه ی صحیح را با علامت × مشخص کنید.

www.mamplus.com

۱ – کدام دسته از منابع، همگی تجدید پذیر هستند؟

۱) آب ، زغال سنگ ، باد　　۲) آب ، باد ، خورشیدی

۳) آب ، باد ، هسته ای　　۴) خورشیدی ، هسته ای ، زغال سنگ

۲– کدام منطقه در زمان ظهور اسلام به تصرف مسلمانان درنیامد؟

۱) شمال آفریقا　　۲) غرب آسیا　　۳) جنوب آفریقا　　۴) جنوب اروپا

۳– در دوره ی اسلامی در کدام شهرها رصدخانه وجود داشت؟

۱) بغداد ـ تبریز ـ اهواز　　۲) بغداد ـ اصفهان ـ ری

۳) اهواز ـ ری ـ اصفهان　　۴) ری ـ شیراز ـ بغداد

۴– پرجمعیت ترین شهرهای کشور، به ترتیب کدامند؟

۱) تهران ـ مشهد ـ اصفهان　　۲) تهران ـ اصفهان ـ مشهد

۳) مشهد ـ اصفهان ـ تهران　　۴) اصفهان ـ مشهد ـ تهران

نام خانوادگی :　　هوالعلیم　　کلاس : ششم

نام :　　دبستان غیردولتی بحرالعلوم　　تکلیف مطالعات :

ـ جاهای خالی را با کلمات مناسب کامل کنید. www.mamplus.com

۵- امروزه همه ی کشورها تلاش می‌کنند تا ..... را جایگزین سوخت های فسیلی کنند.

۶ - مسلمانان در پرتو دین اسلام به تدریج دانش و فنون را گسترش دادند و سرزمین های اسلامی به ..... تبدیل شد.

۷ - سامانیان در شهر ..... کتابخانه ی عظیمی داشتند که ..... سال ها در آن جا مشغول تحقیق و مطالعه بود.

۸ - شهر اصفهان در کوهپایه های ..... قرار دارد و رود ..... از وسط آن عبور می‌کند.

ـ به سوالات زیر پاسخ کامل دهید.

۹ - برچسب انرژی که بر روی وسایل برقی چسبانده می‌شود به چه معناست ؟

۱۰ - سده (قرن) را تعریف کنید .

۱۱ - پیامبرگرامی اسلام درباره کسب علم چه فرمود ؟

۱۲ - نقشه گردشگری چگونه نقشه ای است ؟

هوالعلیم

کلاس : ششم

دبستان غیردولتی بحرالعلوم 51 نوبت اول ، درس ۱ تا ۱۲

نام و نام خانوادگی :

گزینه درست را با علامت × مشخص کنید. (هر مورد ۰/۵ نمره) (۳ نمره)

۱ ـ حضرت علی (ع) می فرماید : « هر کس که ادب ندارد ..... هم ندارد. »

۱) تربیت ۲) تعلیم ۳) عقل ۴) ایمان

۲ ـ شخم زدن جزء کدام یک از عملیات کشاورزی قرار دارد؟

۱) کاشت ۲) داشت ۳) برداشت ۴) موارد ۱ و ۳

۳ ـ خوراک روزانه و غذای اصلی مردم کشور ما کدام است؟

۱) گندم و سویا ۲) برنج و گندم ۳) سویا و برنج ۴) گندم و حبوبات

۴ ـ بیش ترین انرژی مورد نیاز ما از کدام گروه به دست می آید؟

۱) انرژی هسته ای ۲) سوخت فسیلی ۳) انرژی نور(قابل تجدید) ۴) همه ی موارد

۵ ـ درکدام یک از شهرهای زیر رصدخانه ساخته شده است؟ www.mamplus.com

۱) تبریز ۲) شیراز ۳) ری ۴) مشهد

۶ ـ اوج شکوفایی شهر اصفهان مربوط به کدام دوره است؟

۱) زندیه ۲) قاجاریه ۳) صفویه ۴) سامانیان

جاهای خالی را با کلمات مناسب پر کنید. (هر جای خالی ۰/۵ نمره) (۳ نمره)

۷ ـ انسان موجودی ..... است و نمی تواند تنها زندگی کند.

۸ ـ بیش تر منابع گاز ایران از قسمت ..... و شمال شرقی کشور به دست می آید.

۹ ـ انرژی هسته ای از شکافتن هسته ی اتم های بعضی از عناصر مثل ..... پدید می آید.

۱۰ ـ آب مورد نیاز کشاورزی از آب باران و ..... تامین می شود.

۱۱ ـ شهر اصفهان در کوهپایه های ..... قرار دارد.

۱۲ ـ مسلمانان با ..... موقعیت ستاره ها را مطالعه می کردند.

جمله های درست یا نادرست را با علامت × مشخص کنید. (۲ نمره)

	درست	نادرست
۱۳ ـ گندم گیاهی یک ساله است و به دو شکل پاییزه و بهاره کشت می شود.	☐	☐
۱۴ ـ دانشگاه جندی شاپور در اهواز در زمان ساسانیان تأسیس شد.	☐	☐
۱۵ ـ تجارت و بازرگانی فقط از طریق راه های خشکی رونق دارد.	☐	☐
۱۶ ـ صفویان مذهب شیعه را مذهب رسمی کشور اعلام کردند.	☐	☐

۱۷ ـ با توجه به مفهوم ، قسمت « الف » را به قسمت « ب » وصل کنید. (یک کلمه در قسمت « ب » اضافی است.) (۲ نمره)

« الف »	« ب »
دین اسلام از این سرزمین طلوع کرد.	یزد
نیروگاه اتمی در این شهر ساخته شده است.	عربستان
سامانیان در این شهر کتابخانه ی عظیمی داشتند.	بوشهر
معروف ترین بیمارستان در دوره اسلامی در این شهر بنا شد.	بخارا
	بغداد

۱۸ ـ محمد آرمین میخواهد در یک آموزشگاه زبان ثبت نام کند؛ برای آن که درست تصمیم بگیرد چه مراحلی را باید طی کند؟ (۳ مورد) (۱/۵ نمره)

۱۹ ـ عوامل انسانی در کشاورزی را نام ببرید؟ (۴ مورد) (۲ نمره)

۲۰ ـ اصطلاحات زیر را تعریف کنید. www.mamplus.com (۳ نمره)

باغداری : .....

.....

برق حرارتی : .....

.....

کاروانسرا : .....

.....

۲۱ ـ مشهورترین پادشاه صفوی که بود و چه کرد ؟ (۱ نمره)

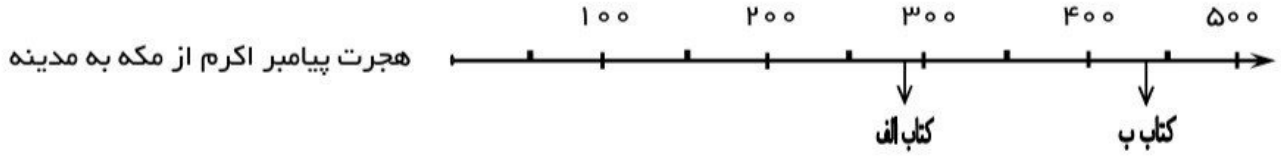

۲۲ ـ خط زمان را بخوانید و جای خالی را تکمیل کنید. (۱ نمره)

فرض کنید دو کتاب از دو دانشمند به جای مانده است ، هر کدام در یکی از سالها نوشته شده است، بگویید هر کتاب مربوط به کدام قرن است؟

کتاب « الف » : ۲۹۵ هجری : .....

کتاب « ب » : ۴۳۷ هجری : .....

۲۳ ـ جدول علت و معلول را تکمیل کنید.

(۲ نمره)

علت	معلول
	شکوفایی و رونق (گسترش) هنر و معماری در دوره ی صفویه و آبادانی شهر اصفهان

بسمه تعالی

دبستان:

52

کلاس: **آزمون مطالعات اجتماعی ششم ابتدایی** تاریخ:

نام و نام خانوادگی: (درس 9و10و11) مدت آزمون:

www.mamplus.com

1- مهمترین علت پیشرفت مسلمانان، ..... می‌باشد.

2- دین اسلام از ..... طلوع کرد.

3- مسلمانان فن کاغذسازی را از ..... آموختند.

4- دانشگاه‌های امروز جهان، تقلیدی از ..... است.

5- رود ..... از وسط شهر اصفهان می‌گذرد.

6- ابن سینا در چه سالی از دنیا رفت؟

الف – 270 هجری ☐ ب - 370 هجری☐ ج - 428 هجری ☐ د - 438 هجری☐

7- همزمان با ساخته شدن مسجد امام اصفهان،کدام معادن در اطراف این شهر کشف شده است؟

الف – معادن طلا ☐ ب - معادن مس☐ ج - معادن سنگ گرانیت ☐ د - معادن سنگ مرمر☐

8- جمله‌ی معروف «به دنبال کسب علم باشید حتی اگر مجبور باشید تا چین بروید» از کیست؟

الف – پیامبر اکرم(ص) ☐ ب - امام علی(ع)☐ ج - امام صادق(ع) ☐ د - امام باقر(ع)☐

9- چرا در دوره اسلامی به دانشمندان « حکیم » می‌گفتند؟

10- چگونه سرزمین‌های اسلامی به کانون علمی جهان تبدیل شدند؟

11- مسلمانان برای انجام چه کارهایی به علم ریاضیات و ستاره‌شناسی نیاز داشتند؟

12- نقشه گردشگری را تعریف کنید؟

13- مسجد شیخ لطف‌الله به فرمان چه کسی و به چه منظوری ساخته شد.

14- دو نظامیه معروف در دوره اسلامی را نام ببرید.

هوالعلیم 53 کلاس : ششم

دبستان غیردولتی بحرالعلوم آزمون مطالعات اجتماعی

نام و نام خانوادگی : میان نوبت اول ، درس : ۱ تا ۱۲

پاسخ صحیح را با علامت × مشخص کنید. (هر مورد ۰/۵ نمره) (۳ نمره)

۱ – کدام گزینه درست نیست؟

۱) دوستی یک نیاز است ۲) انسان موجودی اجتماعی است

۳) دوست مایه ی آرامش است ۴) تنهایی برای انسان احساس خوشایندی است

۲ – مهم ترین علت پیشرفت و گسترش علوم و فنون در دوره ی اسلامی چه بود؟

۱) نیازهای جدید جوامع مسلمان ۲) حمایت فرمانرویان از دانشمندان

۳) تعالیم دین اسلام ۴) تجارت و بازرگانی

۳– در کدام استان معادن اورانیوم وجود دارد؟

۱) استان اصفهان ۲) استان یزد ۳) استان کرمان ۴) استان خوزستان

۴– مهم ترین منابع غذایی ما کدام است؟

۱) غلات ۲) حبوبات ۳) مرکبات ۴) محصولات جالیزی

۵– به چه ساعتی پیک یا اوج بار می گویند؟

۱) ۷ تا ۱۱ شب ۲) ۷ تا ۱۱ صبح ۳) ۱۱ صبح تا ۲ بعد از ظهر ۴) ۷ تا ۱۰ شب

۶– منابع گاز خانگیران در کدام استان قرار دارد؟

۱) استان بوشهر ۲) استان اصفهان ۳) استان خوزستان ۴) استان خراسان رضوی

جاهای خالی را با کلمات مناسب پر کنید. (هر مورد ۰/۵ نمره) www.mamplus.com (۳ نمره)

۷– استفاده از فکر و تجربه ی دیگران در تصمیم گیری ها را می گوییم.

۸– با ایجاد می توانیم هر محصول را در هر منطقه ی آب و هوایی کشت کنیم.

۹– معروف ترین بیمارستان دوره ی اسلامی بیمارستان عضدالدوله ی دیلمی در بود و نیز داشت.

۱۰– مسلمانان فن کاغذسازی را از آموخته بودند و آن را گسترش دادند.

۱۱– یکی از مهمترین مراکز علمی جهان اسلام، دانشگاه بود.

به سؤالات زیر پاسخ کوتاه دهید . (۲/۵ نمره)

۱۲– کدام رود از وسط شهر اصفهان عبور می کند ؟

۱۳– میدان امام (نقش جهان) به فرمان چه کسی ساخته شد ؟

۱۴– صفویان کدام مذهب را مذهب رسمی کشور اعلام کردند ؟

۱۵– صفویان در غرب و در شرق با چه کسانی جنگیدند ؟

به سؤالات زیر پاسخ کامل دهید.

۱۶ – باغداری یعنی چه ؟ یک مثال بزنید . (۱/۵ نمره)

۱۷ – مهمترین علل پیشرفت علمی مسلمانان را نام ببرید ؟ (۶ مورد) (۳ نمره)

۱۸ – اصطلاحات زیر را تعریف کنید. (۴/۵ نمره)

الف) نظامیه :

ب) برق حرارتی :

ج) کاروانسرا :

د) سده :

۱۹ – در جدول زیر سوخت های فسیلی را با انرژی خورشیدی مقایسه کنید. (۲ نمره)

www.mamplus.com

	سوخت های فسیلی	انرژی خورشیدی
از نظر تمام شدن		
از نظر آلودگی		

۲۰ –

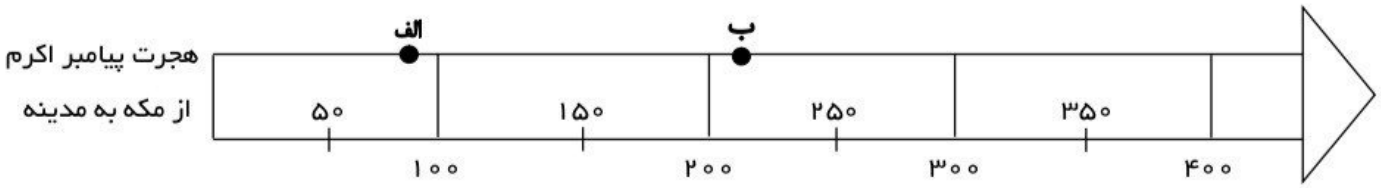

خط زمان را بخوانید و به پرسش ها پاسخ دهید. (۱ نمره)

۱ – « الف » در چه قرنی زندگی می کرده است ؟

۲ – بنای « ب » در چه قرنی ساخته شده است ؟